COMPUTER BASED TEST - 2022

PAPER – II - தாள்- II

COMPULSORY TAMIL LANGUAGE ELIGIBILITY TEST (SSLC standard) and GENERAL STUDIES (Degree standard)

கட்டாய தமிழ்மொழித் தகுதித் தேர்வு (பத்தாம் வகுப்பு தரம்) மற்றும் பொது அறிவு (பட்டப்படிப்புத் தரம்)

பகுதி-அ (பொது தமிழ்)

Part-A (General Tamil)

வினாக்கள் : 1–100 **மொத்த மதிப்பெண்கள் : 150**

Questions : 1–100 **Total Marks : 150**

---

1. பிரித்தெழுதுக :

பொய்யகற்றும் –பிரித்தெழுதுக

(A) பொய் + அகற்றும்
(B) பொய் + கற்றும்
(C) பொய்ய + கற்றும்
(D) பொய் + யகற்றும்
(E) விடை தெரியவில்லை

2. பிரித்தெழுதுதல் :

செந்தமிழ் என்னும் சொல்லைப் பிரித்து எழுதக்கிடைப்பது

(A) செந் + தமிழ்
(B) செம் + தமிழ்
(C) சென்மை + தமிழ்
(D) செம்மை + தமிழ்
(E) விடை தெரியவில்லை

3. சேர்த்தெழுதுதல் :

எட்டு + திசை – சேர்த்து எழுதுக

(A) எட்டி இசை
(B) எட்டு திசை
(C) எட்டிசை
(D) எட்டுத்திசை
(E) விடை தெரியவில்லை

4. அருகுற – எதிர்ச்சொல்லைக் கண்டறி

(A) அருகில்
(B) தொலைவில்
(C) அண்மையில்
(D) பக்கத்தில்
(E) விடை தெரியவில்லை

5. "அணுகு" – என்பதன் எதிர்ச்சொல் எழுதுக.

(A) அருகில்
(B) விலகு
(C) தொலைவு
(D) பருகு
(E) விடை தெரியவில்லை

6. பொருந்தாச் சொல்லைக் கண்டறிக :
உயர்திணைக்குரியதல்லாத பால்வகைக் கண்டறிக.

(A) ஆண்பால்
(B) பெண்பால்
(C) பலவின்பால்
(D) பலர்பால்
(E) விடை தெரியவில்லை

7. பொருந்தாச் சொல்லைக் கண்டறிக :
கொழுந்து வகை அல்லாததைக் கண்டறிக.

(A) கீரைத்தண்டு
(B) வேப்பங்கொழுந்து
(C) பனங்குருத்து
(D) நெல் துளிர்
(E) விடை தெரியவில்லை

8. பின்வருவனவற்றுள் தவறான செய்தியைத் தரும் தொடர்

(A) அரிக்கமேடு அகழாய்வில் ரோமானிய நாணயங்கள் கிடைத்தன

(B) புறப்பொருள் வெண்பாமாலை என்னும் இலக்கண நூலிலும் ஏறுகோள் குறித்துக் கூறப்பட்டுள்ளது

(C) எட்டு, பத்து ஆகிய எண்ணுப் பெயர்களின் பின் வல்லினம் மிகாது

(D) பட்டிமண்டபம் பற்றிய குறிப்பு மணிமேகலையில் காணப்படுகிறது

(E) விடை தெரியவில்லை

9. மரபு பிழையற்றதை எடுத்து எழுதுக :

(A) சோறு சாப்பிட்டான்

(B) பால் குடித்தான்

(C) அம்பு விட்டான்

(D) கூடை முடைந்தான்

(E) விடை தெரியவில்லை

10. மரபு பிழையற்றதை எடுத்து எழுதுக :

(A) எருது எக்காளமிடும்

(B) கோழி கூவும்

(C) மயில் அலறும்

(D) காகம் கத்தும்

(E) விடை தெரியவில்லை

11. மரபுத் தொடரின் பொருளைக் கண்டறிக.

கொடி கட்டிப் பறத்தல்

(A) கொடியைக் கட்டுதல்

(B) புகழ்பெற்று விளங்குதல்

(C) பறக்க நினைத்தல்

(D) ஆசைப்படுதல்

(E) விடை தெரியவில்லை

12. ஆங்கிலச் சொல்லுக்கு நேரான தமிழ்ச் சொல்லை அறிதல்

Continent – என்ற ஆங்கிலச் சொல்லுக்கு நேரான தமிழ்ச்சொல்

(A) கண்டம்
(B) வலசை
(C) வானிலை
(D) புகலிடம்
(E) விடை தெரியவில்லை

13. ஆங்கிலச் சொல்லுக்கு நேரான தமிழ்ச் சொல்லை எழுதுக.

'Conversation'

(A) உரையாடல்
(B) கலந்துரையாடல்
(C) சொற்பொழிவு
(D) பட்டிமன்றம்
(E) விடை தெரியவில்லை

14. ஆங்கிலச் சொல்லுக்கு நேரான தமிழ்ச் சொல்லை எழுதுக.

'Orthography'

(A) சொல்லிலக்கணம்
(B) எழுத்திலக்கணம்
(C) பொருளிலக்கணம்
(D) யாப்பிலக்கணம்
(E) விடை தெரியவில்லை

15. பிறமொழிச் சொற்கள் கலவாத தொடரைக் கண்டறி.

(A) கம்ப்யூட்டர் துறையில் உங்கள் அறிவை வளர்த்துக் கொள்ளுங்கள்
(B) கல்யாணம் என்பது ஆயிரம் காலத்துப் பயிர்
(C) அனுபவமே சிறந்த ஆசான்
(D) எவ்வகையான செயற்கைக்கோளையும் ஏவும் திறன் நம்மிடம் உள்ளது
(E) விடை தெரியவில்லை

16. ஒலி மற்றும் பொருள் வேறுபாடறிந்து சரியான பொருளையறிதல்.

உடலின் உறுப்பு

(A) தளை
(B) தலை
(C) தழை
(D) கழை
(E) விடை தெரியவில்லை

17. ஒலி மற்றும் பொருள் வேறுபாடறிந்து சரியான பொருளையறிதல்.

அறிவுப்பகுதி

(A) கலை
(B) களை
(C) கழை
(D) தழை
(E) விடை தெரியவில்லை

18. ஒரு பொருள் தரும் பல சொற்கள் "ஈ" என்பதன் தவறான பொருளைத் தேர்ந்தெடுக்க.

(A) உயிரெழுத்து
(B) ஒரு வகை பறவை
(C) அணிகலன்
(D) பகிர்ந்து கொடு
(E) விடை தெரியவில்லை

19. ஒரு பொருள் தரும் பல சொற்கள்.

வடு, மூசு, குரும்பை, கச்சல் ஆகிய சொற்கள் எதனைக் குறிக்கும்?

(A) பிஞ்சு வகை
(B) காய் வகை
(C) கனி வகை
(D) குலை வகை
(E) விடை தெரியவில்லை

20. ஒரு பொருள் தரும் பல சொற்கள்.

"வயல்"

(A) பழனம், செய்
(B) காணி, கனல்
(C) தரிசு, தீ
(D) சுடர், கழனி
(E) விடை தெரியவில்லை

21. 'கேட்டான்' என்ற சொல்லின் வேர்ச்சொல்லைக் கண்டறி.

(A) கேல்
(B) கேள்
(C) கேட்
(D) கேட்டு
(E) விடை தெரியவில்லை

22. வேர்ச்சொல்லின் தொழிற்பெயர் காண்க.

"பாடு"

(A) பாடினான்
(B) பாடுவான்
(C) பாடுகிறான்
(D) பாடுதல்
(E) விடை தெரியவில்லை

23. பார் – என்னும் வேர்ச்சொல்லின் பெயரெச்ச வடிவம் தருக.

(A) பார்த்து
(B) பார்த்த
(C) பார்த்தான்
(D) பார்த்தது
(E) விடை தெரியவில்லை

24. வேர்ச்சொல்லின் தொழிற்பெயர் காண்க.

"படி"

(A) படித்தான்
(B) படித்தல்
(C) படிப்பாள்
(D) படிக்கிறான்
(E) விடை தெரியவில்லை

25. 'MIGRATION' என்ற ஆங்கிலச் சொல்லுக்குச் சரியான தமிழ்ச் சொல்லைத் தேர்க

(A) வலசை
(B) வானிலை
(C) நகர்தல்
(D) புகலிடம்
(E) விடை தெரியவில்லை

26. அகரவரிசைப்படி சொற்களை சீர் செய்க.

(A) நாக்கு; நைடதம்; நொய்யல்; நோன்பு
(B) நைடதம்; நாக்கு; நொய்யல்; நோன்பு
(C) நோன்பு; நைடதம்; நாக்கு; நொய்யல்
(D) நொய்யல்; நோன்பு; நைடதம்; நாக்கு
(E) விடை தெரியவில்லை

27. அகர வரிசைப்படி சொற்களை சீர் செய்க.

(A) சோலை, சுறும்பு, சாந்தம், சைலம்
(B) சுறும்பு, சாந்தம், சைலம், சோலை
(C) சாந்தம், சுறும்பு, சைலம், சோலை
(D) சைலம், சோலை, சுறும்பு, சாந்தம்
(E) விடை தெரியவில்லை

28. சொற்களை ஒழுங்குபடுத்துக :

ஆடுபவரின் கரகச் செம்பின் தலையில் நன்கு படியும்படி உட்புறமாகத் தட்டி அடிப்பாகத்தை செய்கின்றனர்.

(A) நன்கு படியும்படி ஆடுபவரின் தலையில் உட்புறமாகத் தட்டி கரகச் செம்பின் அடிப்பாகத்தைச் செய்கின்றனர்

(B) கரகச் செம்பின் உட்புறமாகத் தட்டி அடிப்பாகத்தை ஆடுபவரின் தலையில் நன்கு படியும்படிச் செய்கின்றனர்

(C) ஆடுபவரின் தலையில் நன்கு படியும்படி உட்புறமாகத் தட்டி கரகச் செம்பின் அடிப்பாகத்தை செய்கின்றனர்

(D) கரகச் செம்பின் அடிப்பாகத்தை உட்புறமாகத் தட்டி ஆடுபவரின் தலையில் நன்கு படியும்படிச் செய்கின்றனர்

(E) விடை தெரியவில்லை

29. சொற்களை ஒழுங்குபடுத்துக :

ஆட்சிக்கு அரசனின் அறம்கூறும் துணை புரிந்தன அறநெறி மன்றங்கள்

(A) அறம்கூறும் மன்றங்கள் அரசனின் அறநெறி ஆட்சிக்குத் துணை புரிந்தன

(B) அறம்கூறும் அரசனின் ஆட்சிக்கு அறநெறி மன்றங்கள் துணை புரிந்தன

(C) அரசனின் ஆட்சிக்கு அறம்கூறும் அறநெறி மன்றங்கள் துணை புரிந்தன

(D) அரசனின் ஆட்சிக்கு துணை புரிந்தன அறம்கூறும் அறநெறி மன்றங்கள்

(E) விடை தெரியவில்லை

30. சொற்களை ஒழுங்குபடுத்துக :

பறிக்கப்பட்ட பரந்து நின்ற என் மனம் மலரைப்போல மரக்கிளையிலிருந்து வாடுகிறது.

(A) என் மனம் பரந்து நின்ற மரக்கிளையிலிருந்து பறிக்கப்பட்ட மலரைப்போல வாடுகிறது

(B) பரந்து நின்ற என் மனம் பறிக்கப்பட்ட மரக்கிளையிலிருந்து மலரைப்போல வாடுகிறது

(C) பரந்து நின்ற என் மனம் பறிக்கப்பட்ட மலரைப்போல மரக்கிளையிலிருந்து வாடுகிறது

(D) என் மனம் பறிக்கப்பட்ட மலரைப் போல பரந்து நின்ற மரக்கிளையிலிருந்து வாடுகிறது

(E) விடை தெரியவில்லை

31. விடை வகைகள்.

பள்ளிக்கூடம் எங்குள்ளது? என்ற வினாவிற்கு வலப்பக்கத்தில் உள்ளது எனக் கூறல் எவ்வகை விடை?

(A) சுட்டு விடை

(B) நேர் விடை

(C) மறை விடை

(D) ஏவல் விடை

(E) விடை தெரியவில்லை

32. "உனக்குக் கதை எழுதத் தெரியுமா?" என்ற வினாவிற்கு "கட்டுரை எழுதத் தெரியும்" என்று விடை கூறுவது.

(A) இனமொழி விடை

(B) ஏவல் விடை

(C) உறுவது கூறல் விடை

(D) உற்றது உரைத்தல் விடை

(E) விடை தெரியவில்லை

33. காமராசர் நகர் எங்கே இருக்கிறது? என்ற வினாவிற்கு, "இந்த வழியாகச் செல்லுங்கள்" என்று விடையளிப்பது

(A) நேர் விடை
(B) சுட்டு விடை
(C) மறை விடை
(D) உற்றது உரைத்தல் விடை
(E) விடை தெரியவில்லை

34. விடைக்கேற்ற வினாவைத் தேர்ந்தெடுத்து எழுதுக.

பாரத ஸ்டேட் வங்கியின் உரையாடு மென்பொருள் "இலா"

(A) பாரத ஸ்டேட் வங்கியின் உரையாடு மென்பொருள் எது?
(B) யாது பாரத ஸ்டேட் வங்கியின் உரையாடு மென்பொருள்
(C) உரையாடு மென்பொருள் இலா பாரத ஸ்டேட் வங்கியில் எதற்காக பயன்படுகிறது?
(D) பாரத ஸ்டேட் வங்கியின் உரையாடு மென்பொருள் என்ன?
(E) விடை தெரியவில்லை

35. விடைக்கேற்ற வினாவைத் தேர்ந்தெடுக்க.

பூங்கொடி தன் தோழியுடன் திங்கட்கிழமை காலையில் பேருந்தில் ஏறிப் பள்ளிக்குச் சென்றாள்.

(A) பூங்கொடி பள்ளிக்கு யாருடன் சென்றாள்?
(B) பூங்கொடி பள்ளிக்கு எப்படிச் சென்றாள்?
(C) பூங்கொடி பள்ளிக்கு எத்தனை பேருடன் சென்றாள்?
(D) பூங்கொடி எப்பொழுது பள்ளிக்குச் சென்றாள்?
(E) விடை தெரியவில்லை

36. சுட்டுவிடை, மறைவிடை, நேர்விடை ஆகிய மூன்று விடைகளை எவ்வாறு அழைப்பர்?

(A) மறைமுக விடைகள்
(B) வெளிப்படை விடைகள்
(C) குறிப்பு விடைகள்
(D) நேரெதிர் விடைகள்
(E) விடை தெரியவில்லை

37. செய்வினை, செயப்பாட்டு வினை வாக்கியங்களைக் – கண்டெழுதுதல்.

குமரன் ஓவியம் வரைந்தான்.

(A) செய்வினை வாக்கியம்
(B) செயப்பாட்டு வினை வாக்கியம்
(C) வினை முற்று வாக்கியம்
(D) பிறவினை வாக்கியம்
(E) விடை தெரியவில்லை

38. பிறவினை சொற்றொடரைக் கண்டறிக.

(A) கபிலனைத் திருந்தச் செய்தான்
(B) கபிலன் திருந்தினான்
(C) கபிலன் திருந்துவான்
(D) கபிலன் திருந்துவானா?
(E) விடை தெரியவில்லை

39. வாக்கிய அமைப்பினைக் கண்டறிக.

தமிழ்ப்பற்று தமிழறிஞர்களால் வளர்க்கப்பட்டது.

(A) செய்வினை
(B) செயப்பாட்டுவினை
(C) தன்வினை
(D) பிறவினை
(E) விடை தெரியவில்லை

40. 'இடி விழுந்த மரம் போல' – இவ்வுவமை கூறும் பொருள் விளக்கம்.

(A) துன்பம்
(B) முறிதல்
(C) அழிதல்
(D) கருகுதல்
(E) விடை தெரியவில்லை

41. "எம்பளம்" என்பது

(A) அடையாளம்
(B) குறியீடு
(C) சின்னம்
(D) வரைபடம்
(E) விடை தெரியவில்லை

42. "Territory" – இணையான தமிழ் சொல் அறிக.

(A) நீர்ப்பகுதி
(B) கண்டப்பகுதி
(C) நிலப்பகுதி
(D) பனிப்பிரதேசம்
(E) விடை தெரியவில்லை

43. அலுவல் சார்ந்த கலைச் சொற்களை கண்டறிக.

(A) Conical Stone – குமிழிக்கல்
(B) Irrigation Technology – பாசனத் தொழில் நுட்பம்
(C) Video Conference – காணொலிக் கூட்டம்
(D) Tropical Zone – வெப்ப மண்டலம்
(E) விடை தெரியவில்லை

44. விடை வகைகள்.

"கடைக்குப் போவாயா" என்ற கேள்விக்குப் "போக மாட்டேன்" என மறுத்துக் கூறல்

(A) ஏவல் விடை
(B) வினா எதிர் வினாதல் விடை
(C) நேர் விடை
(D) மறை விடை
(E) விடை தெரியவில்லை

45. பிறமொழிச் சொல்லுக்கு நிகரான தமிழ்ச்சொல்லை எழுது.

ப்ளாக்போர்டு

(A) கரும்பலகை
(B) வெண்பலகை
(C) பலகை
(D) கருந்தரை
(E) விடை தெரியவில்லை

46. இதில் தவறான இணை எது?

(A) கோல்டு பிஸ்கட் – தங்கக்கட்டி
(B) ரிப்பீட் – மிகுதியாக
(C) ஈக்வலாக – சமமாக
(D) யூஸ் – பயன்படுத்தல்
(E) விடை தெரியவில்லை

47. ஆங்கிலச் சொல்லுக்கு இணையான தமிழ்ச் சொல் அறிக.

Adulteration

(A) கடற்பயணம்
(B) பயணப் படகுகள்
(C) தொழில் முனைவோர்
(D) கலப்படம்
(E) விடை தெரியவில்லை

48. தவறான ஊர்ப்பெயரின் மரூஉவை எழுதுக.

(A) தஞ்சை – தஞ்சாவூர்
(B) நெல்லை – திருநெல்வேலி
(C) மயிலை – மயிலாடுதுறை
(D) புதுகை – புதுக்கோட்டை
(E) விடை தெரியவில்லை

49. மரூஉச் சொல் சரியான இணை(களைக்) கண்டறிக.

I. சைதை – சைதாப்பேட்டை

II. கும்பை – கும்பகோணம்

III. மயிலை – மயிலாப்பூர்

IV. நெல்லை – திருநெல்வேலி

(A) I, II சரி

(B) III மட்டும் சரி

(C) I, III, IV சரி

(D) II, IV சரி

(E) விடை தெரியவில்லை

50. மரூஉச்சொல் – சரியாகப் பொருத்துக.

(a)	சைதை	1.	நாகப்பட்டிணம்
(b)	புதுகை	2.	புதுக்கோட்டை
(c)	புதுவை	3.	புதுச்சேரி
(d)	நாகை	4.	சைதாப்பேட்டை

	(a)	(b)	(c)	(d)
(A)	4	2	3	1
(B)	4	3	2	1
(C)	1	2	3	4
(D)	2	4	3	1

(E) விடை தெரியவில்லை

51. நிறுத்தற்குறி அறிக. (எது சரியானது)

(A) கூட்டத்தின் தலைவர் "சக்தி அவர்கள் இப்போது தலைப்பில்லை என்னும் தலைப்பில் பேசுவார்" என்று அறிவித்தார்.

(B) கூட்டத்தின் தலைவர் சக்தி அவர்கள் இப்போது "தலைப்பில்லை" என்னும் தலைப்பில் பேசுவார் என்று அறிவித்தார்.

(C) கூட்டத்தின் தலைவர், "சக்தி அவர்கள் இப்போது 'தலைப்பில்லை' என்னும் தலைப்பில் பேசுவார்" என்று அறிவித்தார்

(D) கூட்டத்தின் தலைவர் 'சக்தி' அவர்கள் இப்போது, "தலைப்பில்லை என்னும் தலைப்பில் பேசுவார்" என்று அறிவித்தார்

(E) விடை தெரியவில்லை

52. சரியான நிறுத்தற்குறிகளுடன் அமைந்த வாக்கியத்தைக் கண்டறிக.

(A) வெண்பாவால் எழுதப்பட்ட நூல் முத்தொள்ளாயிரம் : மன்னர்களின் பெயர்களைக் குறிப்பிடாமல் சேர, சோழ, பாண்டியர் பொதுவாகப் பாடுகிறது.

(B) வெண்பாவால் எழுதப்பட்ட நூல் முத்தொள்ளாயிரம்; மன்னர்களின் பெயர்களைக் குறிப்பிடாமல் சேர, சோழ, பாண்டியர் என்று பொதுவாகப் பாடுகிறது.

(C) "வெண்பாவால் எழுதப்பட்ட நூல் 'முத்தொள்ளாயிரம்'. மன்னர்களின் பெயர்களைக் குறிப்பிடாமல் சேர, சோழ, பாண்டியர் என்று பொதுவாகப் பாடுகிறது.

(D) 'வெண்பா'வால் எழுதப்பட்ட நூல் முத்தொள்ளாயிரம். சேர, சோழ பாண்டியர் என்று பொதுவாகப் பாடுகிறது.

(E) விடை தெரியவில்லை

53. சரியான நிறுத்தற்குறிகளையுடைய வாக்கியத்தைக் கண்டறிக.

(A) நல்லவை வெல்லும், தீயவைத் தோற்கும்.

(B) நல்லவை வெல்லும்! தீயவைத் தோற்கும்!!

(C) நல்லவை வெல்லும். தீயவைத் தோற்கும்.

(D) நல்லவை வெல்லும்; தீயவைத் தோற்கும்.

(E) விடை தெரியவில்லை

54. பேச்சு வழக்கு, எழுத்து வழக்கு.
பின்வருவனவற்றுள் எழுத்து வழக்கில் அமைந்த சொல் எது?

(A) சொல்லு
(B) சொல்
(C) சொல்லிக்கினு
(D) சொல்றா
(E) விடை தெரியவில்லை

55. பேச்சு வழக்கு, எழுத்து வழக்கு.
பின்வருவனவற்றுள் எழுத்து வழக்கில் அமையாத சொல்லைக் கண்டறிக.

(A) செல்க
(B) வருக
(C) குந்திக்க
(D) படித்தான்
(E) விடை தெரியவில்லை

56. சரியான எழுத்து வழக்குத் தொடரினை தெரிந்தெடு.

(A) நேற்று நீ வந்தியா?
(B) நேற்று நீ வருவாயா?
(C) நேற்று அவன் வருவானா?
(D) நேற்று நீ வந்தாயா?
(E) விடை தெரியவில்லை

57. சொற்களை இணைத்து புதிய சொல் உருவாக்கு.
சிங்கம் – சரியான சொல்

(A) பறழ்
(B) குருளை
(C) குட்டி
(D) கன்று
(E) விடை தெரியவில்லை

58. சொற்களை இணைத்து புதிய சொல் உருவாக்கு.
பசு – சரியான சொல்

(A) கன்று
(B) குட்டி
(C) பறழ்
(D) குருளை
(E) விடை தெரியவில்லை

59. சொற்களை இணைத்துப் புதிய சொற்களை உருவாக்குக.
சுவர் – சரியான சொல்

(A) கட்டினான்
(B) அமைத்தான்
(C) உண்டாக்கினான்
(D) எழுப்பினான்
(E) விடை தெரியவில்லை

60. பொருத்தமான காலம் கண்டறிக.

(A) நான் வந்தேன் (எதிர்காலம்)
(B) கவிதை இயற்றினாள் (இறந்தகாலம்)
(C) மேடையில் பேசுவேன் (நிகழ்காலம்)
(D) மழை பெய்தது (எதிர்காலம்)
(E) விடை தெரியவில்லை

61. நிகழ்காலத்தைக் குறிப்பது.

(A) நடந்தாள்
(B) நடந்திருந்தாள்
(C) நடக்கிறது
(D) நடந்தது
(E) விடை தெரியவில்லை

62. பொருத்தமான காலம் அமைத்தல்.

சிரி என்ற வேர்ச்சொல்லின் எதிர்காலத்தைக் கண்டுபிடி

(A) சிரித்தாள் (B) சிரிக்கிறாள்

(C) சிரிப்பாள் (D) சிரிக்கவில்லை

(E) விடை தெரியவில்லை

63. சரியான வினாச் சொல்லை இட்டு எழுது.

நெல்லையப்பர் கோவில் ———————— உள்ளது?

(A) எது (B) யாவை

(C) எங்கு. (D) என்ன

(E) விடை தெரியவில்லை

64. சரியான வினாச் சொல்லைத்தேர்ந்தெடு

அறநெறிச் சாரம் பாடலை எழுதியவர் ————————?

(A) எவ்வாறு (B) எப்படி

(C) ஏன் (D) யார்

(E) விடை தெரியவில்லை

65. சரியான வினாச் சொல்லை இட்டு நிரப்புக.

தீ விபத்து ஏற்பட்டால் செய்யக் கூடாதவை ————————?

(A) எவை (B) ஏன்

(C) எப்படி (D) யாவை

(E) விடை தெரியவில்லை

66. மீனாட்சி சுந்தரனார் நல்ல தமிழில் பேசி விளக்கும் திறமைப் பெற்றிருந்தார் ———— அவருடைய மாணாக்கர்கள் அவரிடம் கற்பதனை மிகவும் விரும்பினார்கள்.

(A) மற்றும்
(B) ஆகையால்
(C) அவை போல
(D) அது போல
(E) விடை தெரியவில்லை

67. சரியான இணைப்புச் சொல்லினைத் தேர்ந்தெடு.

மாபெரும் புத்தகக் கண்காட்சி காமராசர் அரங்கத்தில் நடைபெறுகிறது.

புத்தகக் கண்காட்சி ———————— நடைபெறுகிறது.

(A) எங்கு
(B) ஏன்
(C) எதற்காக
(D) எவ்வாறு
(E) விடை தெரியவில்லை

68. கீழ்கண்டவற்றில் சரியான இணைப்புச் சொல்லினை தேர்ந்தெடு.

பண்பிலான் பெற்ற பெருஞ்செல்வம் நன்பால்

கலம்தீமை யால் திரிந்து அற்று.

தூய்மையற்ற பாத்திரத்தில் வைக்கப்படும் பால் திரிந்துவிடும். நற்பண்பு இல்லாதவன் பெற்ற பெருஞ்செல்வமும் யாருக்கும் பயனின்றி அழியும்.

(A) ஏனெனில்
(B) அது போல
(C) ஆகையால்
(D) அதனால்
(E) விடை தெரியவில்லை

69. இவற்றுள் எது சரியானது?

இரு பொருள் : <u>ஆக்குதல்</u>

(A) யாக்கை, உடம்பு
(B) செய்தல், சமைத்தல்
(C) சோறு, உண்டாக்குதல்
(D) உணவு, பருகுதல்
(E) விடை தெரியவில்லை

70. அடைப்புக்குள் உள்ள சொல்லை தகுந்த இடத்தில் சேர்க்க (மதலை)

(A) ஏணி சாத்திய ——————

(B) வானம் ஊன்றிய ——————

(C) இரவில் மாட்டிய ——————

(D) கானம் பாடிய ——————

(E) விடை தெரியவில்லை

71. அடைப்புக்குள் உள்ள சொல்லை தகுந்த இடத்தில் சேர்க்க (தனது)

(A) தலைவர் —————— கையால் பரிசு வழங்கினார்.

(B) மாணவன் —————— கையால் பெற்றுக்கொண்டான்.

(C) மாடுகள் —————— தலையை ஆட்டின.

(D) தலைவர் —————— வீட்டை வழங்கினார்.

(E) விடை தெரியவில்லை

72. சால, உறு, தவ, நனி, கூர், கழி – என்ற ஆறு சொற்களும் ஒரே பொருளைத் தரும் அவற்றைக் கண்டறிக.

(A) விரைவு

(B) புதுமை

(C) மிகுதி

(D) சிறப்பு

(E) விடை தெரியவில்லை

73. உயர்ந்தோங்குமலை – இத்தொடரில் ஒரு பொருளுக்கு இரு சொற்கள் உள்ளன. அவற்றைத் தேர்ந்தெடு.

(A) ஓங்கு, மலை

(B) உயர், ஓங்கு

(C) உயர், மலை

(D) மலை, உயர்

(E) விடை தெரியவில்லை

74. நகை என்னும் சொல் தரும் இருபொருள் குறிப்பிடுக.

(A) ஊர், துறைமுகம்
(B) புன்னகை, கரை
(C) சிரிப்பு, அணிகலன்
(D) கேலி, உறக்கம்
(E) விடை தெரியவில்லை

75. குறில் நெடில் பொருள் வேறுபாடறிந்து சரியான விடையைத் தெரிவு செய்க.

பாரி – பரி

(A) தலைவன் – கழுதை
(B) வீரன் – பரித்துக்கொள்
(C) வள்ளல் – குதிரை
(D) மாரி – குதிரை
(E) விடை தெரியவில்லை

76. கூற்று : மாலுமிகள் கோள்களின் நிலையை வைத்துப் புயல், மழை போன்றவை தோன்றும் காலங்களையும், கடல் நீர் பொங்கும் காலத்தையும் அறிந்து, தகுந்த காலத்தில் கப்பல்களைச் செலுத்தினர்.

காரணம் : மாலுமிகளின் அனுபவ அறிவு கப்பல்களைச் செலுத்த உதவுகிறது.

(A) கூற்று, காரணம் இரண்டும் சரி
(B) கூற்று சரி; காரணம் தவறு
(C) கூற்று, காரணம் இரண்டும் தவறு
(D) கூற்று தவறு; காரணம் சரி
(E) விடை தெரியவில்லை

77. கலைச்சொல் தருக.

Homograph

(A) உயிரெழுத்து
(B) ஒப்பெழுத்து
(C) ஒரு மொழி
(D) மெய்யெழுத்து
(E) விடை தெரியவில்லை

78. கலைச்சொல் அறிக.

Cosmic Rays

(A) விண்வெளிக் கதிர்கள்
(B) பால்வீதி மண்டலம்
(C) புறஊதாக் கதிர்கள்
(D) விண் எறிக்கல்
(E) விடை தெரியவில்லை

79. கலைச்சொற்களை அறிதல்.

நூல்

(A) Thread
(B) Loom
(C) Tanning
(D) Factory
(E) விடை தெரியவில்லை

80. 'யாண்டு' என்னும் சொல்லின் பொருளினை எழுதுக.

(A) எனது
(B) எங்கே
(C) எவ்வளவு
(D) எது
(E) விடை தெரியவில்லை

81. பொருத்தமான பொருளைத் தெரிவு செய்தல்.

(a)	ஈன்று	1.	கிளை
(b)	கொம்பு	2.	மிகுந்த சுவை
(c)	அதிமதுரம்	3.	கவி
(d)	குரங்கு	4.	பெற்று

	(a)	(b)	(c)	(d)
(A)	2	3	4	1
(B)	4	3	2	1
(C)	4	1	2	3
(D)	1	2	4	3

(E) விடை தெரியவில்லை

82. தகுந்த சொல்லைத் தேர்ந்து எழுதுக.

வீட்டுப் பயன்பாட்டிற்காகப் பொருள் வாங்குபவர்

(A) நுகர்வோர்
(B) முதலீட்டாளர்
(C) தொழிலாளி
(D) நெசவாளி
(E) விடை தெரியவில்லை

83. பின்வருவனவற்றைப் பொருத்தி விடை அறிக.

(a)	ஆ	1.	குவியல்
(b)	ஆடு	2.	கற்றை
(c)	ஒளி	3.	மந்தை
(d)	கல்	4.	நிரை

	(a)	(b)	(c)	(d)
(A)	4	3	1	2
(B)	4	3	2	1
(C)	3	4	2	1
(D)	3	2	1	4

(E) விடை தெரியவில்லை

84. கட்டளைத் தொடரைக் கண்டறிக.

(A) அப்துல் நேற்று வந்தான்
(B) அப்துல் நேற்று வருவித்தான்
(C) இது நாற்காலி
(D) பூக்களைப் பறிக்காதீர்
(E) விடை தெரியவில்லை

85. இவ்வரிகளில் உள்ள பொருள்கோளை கண்டறிக.

"ஆலத்துமேல குவளை குளத்துள
வாலின் நெடிய குரங்கு"

(A) நிரல்நிறைப் பொருள்கோள்
(B) தாப்பிசைப் பொருள்கோள்
(C) கொண்டு கூட்டுப் பொருள்கோள்
(D) ஆற்றுநீர் பொருள்கோள்
(E) விடை தெரியவில்லை

86. "விருந்தினரும் வறியவரும்
நெருங்கி யுண்ண
மேன்மேலும் முகமலரும் மேலோர்
போல" – என்று விருந்தைப் பற்றி கூறும் நூலைக் கண்டிடுக.

(A) பொருநராற்றுப்படை
(B) கலிங்கத்துப்பரணி
(C) தக்கயாகப்பரணி
(D) சிறுபாணாற்றுப்படை
(E) விடை தெரியவில்லை

87. பிழை திருத்துதல் (ஒரு – ஓர்)
(ஒரு – ஓர் சரியாக அமைந்த தொடரைத் தேர்ந்தெடுக்க)

(A) ஒரு அழகிய சிற்றூரில் ஓர் குளம் இருந்தது
(B) ஓர் அழகிய சிற்றூரில் ஓர் குளம் இருந்தது
(C) ஓர் அழகிய சிற்றூரில் ஒரு குளம் இருந்தது
(D) ஒரு அழகிய சிற்றூரில் ஒரு குளம் இருந்தது
(E) விடை தெரியவில்லை

88. சரியான தொடரைத் தேர்ந்தெடு

(A) அருந்தும் அருமருந்தென உணவே நம் தமிழ்மக்கள் அறிந்தவர்
(B) நம் தமிழ்மக்கள் அருமருந்தென அருந்தும் உணவே அறிந்தவர்
(C) அருந்தும் உணவே அருமருந்தென அறிந்தவர் நம் தமிழ்மக்கள்
(D) நம் உணவே அருமருந்தென அறிந்தவர் அருந்தும் தமிழ்மக்கள்
(E) விடை தெரியவில்லை

89. பிழையை திருத்தி எழுது.

(A) ஓர் புத்தகம்
(B) ஒரு புத்தகம்
(C) ஒன்று புத்தகம்
(D) ஒன்றின் புத்தகம்
(E) விடை தெரியவில்லை

90. சொல் – பொருள் – பொருத்துக.

(a)	வாரணம்	1.	பாக்கு
(b)	சூரன்	2.	குதிரை
(c)	பரி	3.	வீரன்
(d)	கமுகு	4.	யானை

	(a)	(b)	(c)	(d)
(A)	4	3	1	2
(B)	3	1	4	2
(C)	3	1	2	4
(D)	4	3	2	1

(E) விடை தெரியவில்லை

91. சொல்-பொருள் பொருத்துக

சரியான சொல்லையும், பொருளையும் தேர்ந்தெடு.

(A) வருக்கை – இருக்கை

(B) புள் – தாவரம்

(C) அள்ளல் – சேறு

(D) மடிவு – தொடக்கம்

(E) விடை தெரியவில்லை

92. பொருத்துக.

	சொல்		பொருள்
(a)	கழனி	1.	கப்பல்
(b)	சமர்	2.	கடல்
(c)	கலம்	3.	போர்
(d)	ஆழி	4.	வயல்

	(a)	(b)	(c)	(d)
(A)	3	1	2	4
(B)	4	3	1	2
(C)	2	4	1	3
(D)	1	3	4	2

(E) விடை தெரியவில்லை

93. ஒருமை பன்மை பிழையற்ற தொடர் எது?

(A) ஈஸ்ட்மன் என்பார் படச்சுருள் தயாரிக்கும் முறையைக் கண்டுபிடித்தனர்

(B) ஈஸ்ட்மன் என்பார் படச்சுருள் தயாரிக்கும் முறையைக் கண்டுபிடித்தன

(C) ஈஸ்ட்மன் என்பார் படச்சுருள் தயாரிக்கும் முறையைக் கண்டுபிடித்தார்

(D) ஈஸ்ட்மன் என்பார் படச்சுருள் தயாரிக்கும் முறையைக் கண்டுபிடித்தது

(E) விடை தெரியவில்லை

94. ஒருமை பன்மை பிழையை நீக்குக.

(A) மரங்கள் அனைத்தும் வளர்ந்தன

(B) மரங்கள் அனைத்தும் வளர்ந்தது

(C) மரம் அனைத்தும் வளர்ந்தன

(D) வளர்ந்து செழித்தது மரங்கள்

(E) விடை தெரியவில்லை

95. ஒருமை பன்மை பிழை நீக்கி எழுதுக.

(A) காட்டு விலங்குகள் பலவும் வரத் தொடங்கியது

(B) காட்டு விலங்குகள் பலவும் வரத் தொடங்கின

(C) காட்டு விலங்குகள் பலவும் வரத் தொடங்கினர்

(D) காட்டு விலங்குகள் பலவும் வரத் தொடங்கினார்கள்

(E) விடை தெரியவில்லை

கீழ்க்கண்ட பத்தியைப் படித்து வினாவிற்கான சரியான விடையைத் தேர்ந்தெடு.

முத்துராமலிங்கர் இந்திய விடுதலைப் போராட்டத்தில் தீவிரமாகப் பங்கேற்றார். தமது பேச்சாற்றலால் ஆங்கில ஆட்சிக்கு எதிராக மக்களிடம் பெரும் எழுச்சியை ஏற்படுத்தினார். மேடைகளில் அவர் ஆற்றிய வீர உரையைக் கேட்ட மக்கள் ஆங்கில ஆட்சிக்கு எதிராக வீறு கொண்டு எழுந்தனர். அதனால் அச்சமடைந்த ஆங்கில அரசு பலமுறை அவரைக் கைது செய்து சிறையில் அடைத்தது. மேலும் வாய்ப்பூட்டுச் சட்டம் மூலம் மேடைகளில் அரசியல் பேசக்கூடாது என்று அவருக்குத் தடை விதித்தது. வட இந்தியாவில் வாய்ப்பூட்டுச் சட்டத்தின்படி பேசத் தடை விதிக்கப்பட்ட தலைவர் பாலகங்காதர திலகர். அவரைப் போலவே தென்னாட்டில் அச்சட்டத்திற்கு ஆட்பட்ட தலைவர் முத்துராமலிங்கர் என்பது குறிப்பிடத்தக்கது. இவரது விடுதலை வேட்கையை அறிந்த திரு.வி. கலியாணசுந்தரனார் தேசியம் காத்த செம்மல் என்று பாராட்டியுள்ளார். வங்கச் சிங்கம் என்று போற்றப்பட்ட நேதாஜி சுபாஷ் சந்திர போசுடன் நெருங்கிய தொடர்பு கொண்டிருந்தார்.

96. விடுதலைப் போரில் பங்கேற்றவர்

(A) கந்தன்
(B) முத்து இராமலிங்கர்
(C) நாதன்
(D) பாலன்
(E) விடை தெரியவில்லை

97. அவர் உரையைக் கேட்ட ஆங்கில அரசு செய்த செயல்

(A) சிறையில் அடைத்தது
(B) பரிசு அளித்தது
(C) பதக்கம் அளித்தது
(D) பாராட்டியது
(E) விடை தெரியவில்லை

98. மேடைகளில் அரசியல் பேசக் கூடாது என்று தடை விதிக்கப்பட்ட சட்டம்

(A) 144 சட்டம்
(B) இல்லப்பூட்டுச் சட்டம்
(C) வாய்ப்பூட்டுச் சட்டம்
(D) சொத்துரிமை மறுப்புச் சட்டம்
(E) விடை தெரியவில்லை

99. தேசியம் காத்த செம்மல் என்று பாராட்டியவர்?

(A) திரு.வி. கலியாணசுந்தரனார்
(B) பாரதியார்
(C) சர்.சி.வி. இராமன்
(D) பாரதிதாசன்
(E) விடை தெரியவில்லை

100. வங்கச் சிங்கம் என்று பாராட்டப்படுபவர்?

(A) திருப்பூர் குமரன்
(B) சுப்ரமணிய சிவா
(C) திலகர்
(D) நேதாஜி சுபாஷ் சந்திரபோசு
(E) விடை தெரியவில்லை

பகுதி-ஆ (பொது அறிவு)

Part-B (General Studies)

வினாக்கள்	: 101–200	மொத்த மதிப்பெண்கள்	: 150
Questions	**: 101–200**	**Total Marks**	**: 150**

101. "In the battle for liberty, fear is the one unforgivable treachery and despair the one unforgivable sin"- Who said this?

"சுதந்திரத்திற்கான போரில், பயம் என்பது மன்னிக்க முடியாத துரோகம் மற்றும் விரக்தி என்பது மன்னிக்க முடியாத பாவம்" இதை யார் கூறியது?

(A) Chittaranjan Das
சித்தரஞ்சன் தாஸ்

(B) Sarojini Naidu
சரோஜினி நாயுடு

(C) Annie Besant
அன்னி பெசன்ட்

(D) Motilal Nehru
மோதிலால் நேரு

(E) Answer not known
விடை தெரியவில்லை

102. Who among the following leaders opposed the proposal of 'either mending or ending' the councils at the Gaya session of the Congress in 1922?

1922 ம் ஆண்டு கயா காங்கிரஸ் அமர்வில் சபைகளை 'ஒன்று சீர்படுத்துவது அல்லது முடித்து வைப்பது' என்ற முன்மொழிலை, கீழ்வரும் தலைவர்களுள் யார் எதிர்த்தது?

(A) Madan Mohan Malaviya

மதன் மோகன் மாளவியா

(B) C.R. Das

சி.ஆர். தாஸ்

(C) Motilal Nehru

மோதிலால் நேரு

(D) C. Rajagopalachari

சி. இராஜகோபாலச்சாரியார்

(E) Answer not known

விடை தெரியவில்லை

103. Which one of the following is NOT correctly matched?

பின்வருவனவற்றுள் எது சரியாகப் பொருந்தவில்லை?

(i)	Go back to the Vedas	–	Dayanand Saraswathi
	வேதங்களுக்குத் திரும்பு	–	தயானந்த சரஸ்வதி
(ii)	Swaraj is my birth right	–	Gandhi
	சுயராஜ்ஜியம் பொது பிறப்புரிமை	–	காந்தி
(iii)	Jai Jawan	–	Bhagat Singh
	ஜெய் ஜவான்	–	பகத் சிங்
(iv)	Long years ago we have made tryst with destiny	–	Jawaharlal Nehru
	நீண்ட வருடங்களுக்கு முன்பு நாம் விதியுடன் முயற்சி செய்தோம்	–	ஜவஹர்லால் நேரு

(A) (i) and (ii) are correct
(i) மற்றும் (ii) சரியானவை

(B) (i) and (iv) are correct
(i) மற்றும் (iv) சரியானவை

(C) (ii) and (iii) are correct
(ii) மற்றும் (iii) சரியானவை

(D) (ii) and (iv) are correct
(ii) மற்றும் (iv) சரியானவை

(E) Answer not known
விடை தெரியவில்லை

104. Which of the following pair is/are not correctly matched?

பின்வருபவற்றுள் பொருந்தாத ஜோடி எது?

1.	Champaran Satyagraha	–	1917
	சாம்பராண் சத்தியாகிரகம்	–	1917
2.	Kheda Satyagraha	–	1927
	கேதா சத்தியாகிரகம்	–	1927
3.	Ahmedabad Mill Strike	–	1918
	அகமதாபாத் மில் வேலைநிறுத்தம்	–	1918
4.	Rowlatt Act Satyagraha	–	1919
	ரவுலட் சட்ட சத்தியாகிரகம்	–	1919

(A) Only 1
1 மட்டும்

(B) Both 2 and 3
2 மற்றும் 3 இவை இரண்டும்

(C) Only 2
2 மட்டும்

(D) Both 2 and 4
2 மற்றும் 4 இவை இரண்டும்

(E) Answer not known
விடை தெரியவில்லை

105. "...He is a knight sans peur, sans reproche.
The nation is safe in his hands"
To whom does this Gandhiji's statement refer?

"அவர் ஒரு பயமில்லாத, குற்றச்சாட்டு இல்லாத போர்வீரர் போன்றவர். தேசியம் அவர் கைகளில் பாதுகாப்பாக உள்ளது"

காந்திஜியின் இந்த கூற்று யாரைக் குறிக்கிறது?

(A) Sardar Vallabhbhai Patel
சர்தார் வல்லபாய் படேல்

(B) B.R. Ambedkar
பி.ஆர். அம்பேத்கர்

(C) Jawaharlal Nehru
ஜவஹர்லால் நேரு

(D) Bhagat Singh
பகத்சிங்

(E) Answer not known
விடை தெரியவில்லை

106. Assertion [A] : Non-Brahmin were appointed to government service in British India.

கூற்று [A] : பிராமணர் அல்லாதோர் ஆங்கிலேய இந்திய ஆட்சியில் அரசுத் துறையில் வேலைக்கு அமர்த்தப்பட்டனர்

Reason [R] : Communal Representation Decree was passed in the year 1921.

காரணம் [R] : 1921 ம் ஆண்டு வகுப்புவாரி பிரதிநிதித்துவ ஆணை நிறைவேற்றப்பட்டமையேயாகும்

(A) Both [A] and [R] are true but [R] is not the correct explanation of [A]

கூற்று [A] மற்றும் காரணம் [R] சரி, ஆனால் காரணம் கூற்றை விளக்கவில்லை

(B) [A] is false but [R] is true

கூற்று [A] தவறு, காரணம் [R] சரி

(C) Both [A] and [R] are true and [R] is the correct explanation of [A]

கூற்று மற்றும் காரணம் சரி, காரணம் கூற்றை விளக்குகின்றது

(D) [A] is true but [R] is false

கூற்று [A] சரி, காரணம் [R] தவறு

(E) Answer not known
விடை தெரியவில்லை

107. Who laid the foundation of Radhakrishna high school at Jagraon in 1914?

1914 ஆம் ஆண்டு ஜாக்ரோனில் உள்ள ராதா கிருஷ்ண உயர்நிலை பள்ளியை நிறுவியவர் யார்?

(A) Bipin Chandra Pal
பிபின் சந்திரபால்

(B) Chittaranjan Das
சித்தரஞ்சன் தாஸ்

(C) Lala Lajpat Rai
லாலாலஜபதி ராய்

(D) Sardar Vallabai Patel
சர்தார் வல்லபாய் பட்டேல்

(E) Answer not known
விடை தெரியவில்லை

108. The Swadeshi Steam Navigation Company's shipping service were between ———————— and ————————.

சுதேசி நீராவி கப்பல் கழகம் தன்னுடைய நீராவி கப்பலை எங்கிருந்து எங்கு வரை இயக்கியது?

(A) Tuticorin – Kerala
தூத்துக்குடி – கேரளா

(B) Tuticorin – Colombo
தூத்துக்குடி – கொழும்பு

(C) Tuticorin – Mumbai
தூத்துக்குடி – மும்பை

(D) Tuticorin – Calcutta
தூத்துக்குடி – கொல்கத்தா

(E) Answer not known
விடை தெரியவில்லை

109. Choose the right matches among the following :

கீழ்க்கண்டவற்றில் சரியான இணையைத் தேர்ந்தெடுக்க

1.	Vellore Mutiny	–	10th July 1806
	வேலூர்க் கலகம்	–	10 ஜூலை 1806
2.	The Revolt of 1857	–	The Plantations workers
	1857 ம் ஆண்டு புரட்சி	–	தேயிலைத் தொழிலாளர்கள்
3.	Madras Mahajana Sabha	–	Dr. Rangiah Naidu
	மெட்ராஸ் மகாஜன சபை	–	Dr. ரங்கய்யா நாயுடு
4.	Partition of Bengal	–	20th July 1905
	வங்கப்பிரிவினை	–	20 ஜூலை 1905

(A) 1 and 3 are correct
1 மற்றும் 3 சரி

(B) 1 and 4 are correct
1 மற்றும் 4 சரி

(C) 1, 3 and 4 are correct
1, 3 மற்றும் 4 சரி

(D) 2, 3, 4 are correct
2, 3, 4 சரி

(E) Answer not known
விடை தெரியவில்லை

110. Arrange the following stages of women

கீழ்க்கண்டவற்றுள் பெண்களின் பருவநிலைகளை வரிசைப்படுத்துக

1. Mangai
   மங்கை
2. Arivai
   அரிவை
3. Madanthai
   மடந்தை
4. Therivai
   தெரிவை

(A) 1 4 2 3
(B) 1 3 2 4
(C) 1 2 4 3
(D) 3 1 2 4
(E) Answer not known
விடை தெரியவில்லை

111. Who was the first women Legislative Assembly member of Madras Presidency?

சென்னை மாகாண சட்டமன்றத்தின் முதல் பெண் சட்டமன்ற உறுப்பினர் யார்?

(A) Muthulakshmi Reddy
முத்துலஷ்மி ரெட்டி
(B) Sarojini Naidu
சரோஜினி நாயுடு
(C) Moovalur Ramamirtham
மூவலூர் ராமாமிர்தம்
(D) Anandi Gopal Joshi
ஆனந்தி கோபால் ஜோஷி
(E) Answer not known
விடை தெரியவில்லை

112. Name the Tamil Newspaper published by Justice Party?
நீதிக்கட்சியால் வெளியிடப்பட்ட தமிழ்ப் பத்திரிக்கை பெயரை குறிப்பிடுக

(A) Dravidan
திராவிடன்

(B) Kudiarasu
குடியரசு

(C) Nava Shakti
நவசக்தி

(D) Viduthalai
விடுதலை

(E) Answer not known
விடை தெரியவில்லை

113. Which one is/are correct regarding Aringnar Anna?
கீழ்க்கண்டவற்றில் அறிஞர் அண்ணாவை பற்றிய சரியான கூற்று எது?

1. He approved self respect pattern of marriages
சுயமரியாதை திருமணங்களை அங்கிகரித்தார்

2. He changed the name of Madras into Tamilnadu
சென்னை மாநிலம் என்ற பெயரை தமிழ்நாடு என மாற்றினார்

3. The Second World Tamil conference held in 1969
இரண்டாம் உலக தமிழ் மாநாடு 1969 ல் நடை பெற்றது

4. The statue for Kannagi was erected in Marina Beach
மெரினா கடற்கரையில் இவரது ஆட்சியில் கண்ணகி சிலை நிறுவப்பட்டது

(A) 1 only
1 மட்டும்

(B) 1, 2 only
1, 2 மட்டும்

(C) 2, 3 only
2, 3 மட்டும்

(D) 1, 2, 3, 4
1, 2, 3, 4

(E) Answer not known
விடை தெரியவில்லை

114. Match the plays of C.N. Annadurai with their themes

சி.என். அண்ணாதுரையின் நாடகங்களை அவற்றின் கருத்தோடு இணைக்க

(a)	Velaikari வேலைக்காரி	1.	Tracing the origin of crime to poverty குற்றங்களின் அடிப்படை ஏழ்மை என்பதை நிறுவுதல்
(b)	Oor Iravu ஓர் இரவு	2.	Appeal for prohibition மது ஒழிப்புக்கு ஆதரவுக்கு குரல்
(c)	Needhi Dhevan Mayakkam நீதி தேவன் மயக்கம்	3.	About various social forces working at cross purposes எதிர் எதிரான சமுதாய ஆதிக்க சக்திகளின் நடவடிக்கைகள்
(d)	Nalla Thambi நல்ல தம்பி	4.	The contradictions and inconsistencies in Kamban's delineation of various characters in Ramayana இராமயண கதைமாந்தர்களை உருவாக்கியதில் கம்பர் செய்த தவறுகளை வெளிப்படுத்துதல்

	(a)	(b)	(c)	(d)
(A)	3	1	4	2
(B)	2	4	3	1
(C)	1	2	3	4
(D)	3	4	2	1

(E) Answer not known
விடை தெரியவில்லை

115. "One who gives food, will give life" – What is the meaning of this Puranaanoottruppadal?

'நீரின்று அமையா யாக்கைக்கு எல்லாம்

உண்டி கொடுத்தோர் உயிர் கொடுத்தோரே' என்ற புறநானூற்றுப் பாடல் உணர்த்தும் கருத்து யாது?

(A) Importance of giving food
உணவு வழங்குவதன் முக்கியத்துவம்

(B) About not giving food
உணவு வழங்காமையின் இழிவு

(C) Importance of food
உணவின் இன்றியமையாமை

(D) Importance of water
நீரின் இன்றியமையாமை

(E) Answer not known
விடை தெரியவில்லை

116. Who wrote 'Thirupallandu' songs that are found in Saiva, Vainava religious literature?

சைவ, வைணவ பக்தி இலக்கியங்களில் இடம்பெறும் 'திருப்பல்லாண்டு' - பாடியவர்கள் யாவர்?

(A) Seinthanar, Periyalvar
சேந்தனார், பெரியாழ்வார்

(B) Thirugnana Sambanthar, Nammalvaar
திருஞானசம்பந்தர், நம்மாழ்வார்

(C) Sundarar, Poigaiyalvar
சுந்தரர், பொய்கையாழ்வார்

(D) Manickavasagar, Kulasekaralvar
மாணிக்கவாசகர், குலசேகராழ்வார்

(E) Answer not known
விடை தெரியவில்லை

117. Who is the predecessor among Tamil woman novelist?

பெண் புதின எழுத்தாளர்களில் முன்னோடி யார்?

(A) Indhumathi
இந்துமதி

(B) Lakshmi
லக்ஷ்மி

(C) Vai.Mu. Kothai Nayaki
வை.மு. கோதை நாயகி

(D) Rajam Krishnan
இராஜம் கிருஷ்ணன்

(E) Answer not known
விடை தெரியவில்லை

118. Who was awarded the Sahithya Academy award for the book "KOPALLAPURATHU MAKKAL"?

"கோபல்லபுரத்து மக்கள்" என்ற புதினத்திற்கு சாகித்திய அகாடெமி பரிசு பெற்றவர் யார்?

(A) Ashokamithran
அசோகமித்திரன்

(B) Melanmai Ponnusamy
மேலாண்மை பொன்னுசாமி

(C) Ki. Raja Narayanan
கி. ராஜநாராயணன்

(D) Rajam Krishnan
இராஜம் கிருஷ்ணன்

(E) Answer not known
விடை தெரியவில்லை

119. In uyir tharuthalum aatrumo-
Munniya theyethu muyandru sei porule?
The above lines are featured in which thinai?
"இன் உயிர் தருதலும் ஆற்றுமோ -
முன்னிய தேஎத்து முயன்று செய்பொருளே?"
என வரும் கலித்தொகையின் பாடலடிகள் இடம்பெற்றுள்ள திணை யாது?

(A) Kurinjikkali
குறிஞ்சிக்கலி

(B) Mullaikali
முல்லைக்கலி

(C) Maruthakali
மருதக்கலி

(D) Palaikali
பாலைக்கலி

(E) Answer not known
விடை தெரியவில்லை

120. Who is the author of the Book "THINAI MAALAI NOOTRAIMBATHU"?
"திணை மாலை நூற்றைம்பது" என்ற நூலின் ஆசிரியர் யார்?

(A) Kanna Senthanar
கண்ணஞ்சேந்தனார்

(B) Kanimethaviyar
கணிமேதாவியார்

(C) Muvathiyar
மூவாதியார்

(D) Pullangadanar
புல்லங்காடனார்

(E) Answer not known
விடை தெரியவில்லை

121. Who is the Author of the poem "Esukaviyam"?
'இயேசு காவியம்' என்ற நூலை எழுதிய ஆசிரியர் யார்?

(A) H.A. Krishnapillai
எச்.ஏ. கிருஷ்ணப் பிள்ளை

(B) Kaviarasu Kannadasan
கவியரசு கண்ணதாசன்

(C) Kavignar Mu. Metha
கவிஞர் மு. மேத்தா

(D) Kavignar Meera
கவிஞர் மீரா

(E) Answer not known
விடை தெரியவில்லை

122. In which poem are the following lines taken from?

"Marunguvandu Sirandharppa manippu aadai adhuporthu

Karungayarkan vilitholgi nadanthaai vaali kaveri" - ?

"மருங்குவண்டு சிறந்தார்ப்ப மணிப்பூஆடை அதுபோர்த்து கருங்கயற்கண் விழித்தொல்கி நடந்தாய் வாழி காவேரி" என்ற அடிகள் இடம் பெற்றுள்ள காதை?

(A) Kadalaadu kaadhai
கடலாடு காதை

(B) Kaanalvari
கானல் வரி

(C) Venirkkaadhai
வேனிற்காதை

(D) Naadukaan kaadhai
நாடுகாண்காதை

(E) Answer not known
விடை தெரியவில்லை

123. The South Indian liberal federation was later popularly known as

தென்னிந்திய விடுதலை இயக்கமானது பின்னாளில் புகழ்மிக்க ———— அழைக்கப்பட்டது

(A) Justice Party
நீதிக் கட்சி

(B) Dravidian Kazhagam
திராவிடர் கழகம்

(C) Dravidian Association
திராவிடர் கூட்டமைப்பு

(D) Self Respect Movement
சுயமரியாதை இயக்கம்

(E) Answer not known
விடை தெரியவில்லை

124. First World classical Tamil conference held at ———————— in June ————————

முதல் உலகத் தமிழ் செம்மொழி மாநாடு நடைபெற்ற இடம் ———————— மற்றும் ———————— ஆண்டு

(A) Madurai, 2008
மதுரை, 2008

(B) Chennai, 2009
சென்னை, 2009

(C) Coimbatore, 2010
கோயம்புத்தூர் 2010

(D) Trichy, 2011
திருச்சி, 2011

(E) Answer not known
விடை தெரியவில்லை

125. Under the Dr. Muthulakshmi Reddy Maternity Benefit Scheme, is the financial assistance disbursed to poor pregnant women is Rs. ————————.

டாக்டர் முத்துலெட்சுமிரெட்டி மகப்பேறு உதவித் திட்டத்தின் கீழ் ஏழை கர்ப்பிணிப் பெண்களுக்கு வழங்கப்படும் நிதியுதவி ரூ. ————————

(A) Rs. 12,000
ரூ. 12,000

(B) Rs. 15,000
ரூ. 15,000

(C) Rs. 20,000
ரூ. 20,000

(D) Rs. 25,000
ரூ. 25,000

(E) Answer not known
விடை தெரியவில்லை

126. As per the Census 2011, which district of Tamilnadu possesses the highest literacy rate?

2011-ஆம் ஆண்டின் மக்கள் தொகைக் கணக்கெடுப்பின் படி, தமிழ்நாட்டின் எந்த மாவட்டம் மிக அதிகமான கல்வி விகிதத்தைக் கொண்டுள்ளது?

(A) Chennai
சென்னை

(B) Coimbatore
கோயம்புத்தூர்

(C) Kanyakumari
கன்னியாகுமரி

(D) Namakkal
நாமக்கல்

(E) Answer not known
விடை தெரியவில்லை

127. Identify the sector(s) of Indian Economy which are the most affected by COVID pandemic

இந்தியப் பொருளாதாரத்தில் கோவிட் பெருந்தொற்றால் மிகவும் பாதிக்கப்பட்டத் துறை(கள்)

(i) Tourism and Hospitality sector
சுற்றுலா மற்றும் விருந்தோம்பல் தொடர்பான தொழில்கள்

(ii) MSME sector
சிறு மற்றும் நடுத்தர தொழில்கள்

(iii) Telecommunication sector
தொலை தொடர்பு துறை

(A) (iii) only
(iii) மட்டும்

(B) (i) and (ii) only
(i) மற்றும் (ii)

(C) (ii) and (iii) only
(ii) மற்றும் (iii)

(D) (i) and (iii) only
(i) மற்றும் (iii)

(E) Answer not known
விடை தெரியவில்லை

128. SIDCO was converted into a public limited company in the year

SIDCO பொதுத்துறை நிறுவனமாக மாற்றப்பட்ட ஆண்டு

(A) 1970
(B) 1971
(C) 1972
(D) 1973
(E) Answer not known
விடை தெரியவில்லை

129. Choose the right matches from the following

சரியாகப் பொருந்தியுள்ளவற்றைத் தேர்ந்தெடு

(1)	Sex ratio	–	Number of female per 1000 males
	பாலின விகிதம்	–	1000 ஆண்களுக்கு எத்தனை பெண்கள் என்ற விதிகம்
(2)	IMR	–	Mother's death at the time of delivery per one lakh
	IMR	–	ஒரு இலட்சம் கர்ப்பிணி தாய்மார்களின் பிரசவ இறப்பு விகிதம்
(3)	MMR	–	Mortality before completing one year
	MMR	–	ஒரு வயது முடியும் முன் குழந்தைகளின் இறப்பு விகிதம்
(4)	Density of population	–	Measures population per square kilometer
	மக்கள் தொகை அடர்த்தி	–	ஒரு சதுர கிலோ மீட்டரில் வசிக்கும் மக்கள் தொகை அளவீடு

(A) (1) and (3) are correct
(1) மற்றும் (3) சரி
(B) (1) and (4) are correct
(1) மற்றும் (4) ச.
(C) (2) and (3) are correct
(2) மற்றும் (3) சரி
(D) (3) and (4) are correct
(3) மற்றும் (4) சரி
(E) Answer not known
விடை தெரியவில்லை

130. The birth rate indicates the number of live births occurring during the year per

பிறப்பு விகிதம் ———— க்கு ஓர் ஆண்டில் நிகழும் நேரடி பிறப்புகளின் எண்ணிக்கையைக் குறிக்கிறது

(A) 100 population
100 மக்கள் தொகை

(B) 10,000 population
10,000 மக்கள் தொகை

(C) 1,000 population
1000 மக்கள் தொகை

(D) Sq. kilometre
சதுர கிலோமீட்டர்

(E) Answer not known
விடை தெரியவில்லை

131. Assertion (A) : People led strike to close the Sterlite-Copper industry in Thoothukudi.

கூற்று (A) : தூத்துக்குடியில் ஸ்டெர்லைட்-காப்பர் தொழிற்சாலையை மூடவேண்டும் என்று மக்கள் போராட்டம் நடத்தினார்கள்.

Reason (R) : The Sterlite-Copper industry's waste and gas leakage pollute air and coastal areas of Thoothukudi.

காரணம் (R) : ஸ்டெர்லைட்-காப்பர் தொழிற்ச்சாலையின் கழிவுகள் மற்றும் அதில் கசியும் வாயு, காற்றையும், தூத்துக்குடி கடலோர பகுதி சுற்றுபுற சூழ்நிலையை பாதிக்கின்றது.

(A) (A) is True, (R) is False

(A) சரி ஆனால் (R) தவறு

(B) Both (A) and (R) are True, and (R) is the correct explanation of (A)

(A) மற்றும் (R) இரண்டும சரி மற்றும் (R) என்பது (A) விற்கு சரியான விளக்கம்

(C) (A) is False (R) is True

(A) தவறு ஆனால் (R) சரி

(D) Both (A) and (R) are True, but (R) is not correct explanation of (A)

(A) மற்றும் (R) இரண்டும் சரி ஆனால் (R) என்பது (A) -விற்கு சரியான விளக்கமல்ல

(E) Answer not known
விடை தெரியவில்லை

132. During 2017, 2018 the percapita income of Tamilnadu is ————————.

2017-2018 ம் ஆண்டில் தமிழ்நாட்டின் தலா வருமானம்

(A) Rs. 1,42,267
ரூ. 1,42,267

(B) Rs. 1,76, 510
ரூ. 1,76,510

(C) Rs. 1,30, 372
ரூ. 1,30,372

(D) Rs. 1,11,246
ரூ. 1,11,246

(E) Answer not known
விடை தெரியவில்லை

133. Simplify : $100 + 8 \div 2 + \{(3 \times 2) - 6 \div 2\}$

சுருக்குக. $100 + 8 \div 2 + \{(3 \times 2) - 6 \div 2\}$

(A) 130
(B) 125
(C) 107
(D) 103
(E) Answer not known
விடை தெரியவில்லை

134. If four packets of biscuits are consumed by 12 girls, then 12 packets of biscuits can be consumed by ———————— girls.

நான்கு பாக்கெட் பிஸ்கட்டுகள் 12 பெண்களால் உட்கொள்ளப்படுகின்றன. எனில், 12 பாக்கெட் பிஸ்கட்டுகளை உட்கொள்ளும் பெண்களின் எண்ணிக்கை

(A) 32
(B) 34
(C) 35
(D) 36
(E) Answer not known
விடை தெரியவில்லை

135. Sheela has paid simple interest on a certain sum for 4 years at 9.5% per annum is Rs. 21,280. Find the sum.

ஷீலா என்பவர் ஒரு குறிப்பிட்ட அசலுக்கு 4 ஆண்டுகளுக்கு 9.5% வட்டி வீதத்தில் தனிவட்டியாக ரூ. 21,280 ஐச் செலுத்தினார் எனில் அசலைக் காண்க

(A) Rs. 50,600
ரூ. 50,600
(B) Rs. 65,000
ரூ. 65,000
(C) Rs. 56,000
ரூ. 56,000
(D) Rs. 66,000
ரூ. 66,000
(E) Answer not known
விடை தெரியவில்லை

136. If 6 times of 6th term of an A.P is equal to 7 times the 7th term, then the 13th term of the A.P is

ஒரு கூட்டுத் தொடர் வரிசையின் 6 வது உறுப்பின் 6 மடங்கும் 7 வது உறுப்பின் 7 மடங்கும் சமம் எனில், அக்கூட்டுத் தொடர் வரிசையின் 13 வது உறுப்பு

(A) 0
(B) 6
(C) 7
(D) 13
(E) Answer not known
விடை தெரியவில்லை

137. In the following series replace the question mark (?) with the suitable option.

101, 100, ?, 87, 71, 46

பின்வரும் தொடரில் கேள்விக்குறியை (?) சரியான பதிலால் நிரப்புக

101, 100, ?, 87, 71, 46

(A) 88
(B) 89
(C) 92
(D) 96
(E) Answer not known
விடை தெரியவில்லை

138. In the following series one number is wrong. Find out the wrong number

5, 7.5, 11.25, 17.5, 29.75, 50, 91.25

பின்வரும் எண் தொடரில் ஒரு எண் தவறாக உள்ளது. தவறான எண்ணைக் காண்க

5, 7.5, 11.25, 17.5, 29.75, 50, 91.25

(A) 7.5
(B) 17.5
(C) 29.75
(D) 91.25
(E) Answer not known
விடை தெரியவில்லை

139. If $R = \{(a, -2), (-5, b), (8, c), (d, 1)\}$ represents the identity function, then the values of a, b, c, d are __, __, __, __ respectively.

$R = \{(a, -2), (-5, b), (8, c), (d, 1)\}$ என்பது சமனிச் சார்பைக் குறிக்குமெனில், $a, b, c,$ மற்றும் d ஆகியவற்றின் மதிப்புகள் முறையே __, __, __, __ ஆகும்

(A) 2, 5, 8, 1

(B) 2, 5, –8, –1

(C) –2, –5, –8, –1

(D) –2, –5, 8, 1

(E) Answer not known
விடை தெரியவில்லை

140. Assign the number for English alphabets as 1 for A, 2 for B upto 26 for Z. Find the meaning of

7	15	15	4		13	15	18	14	9	14	7

ஆங்கில எழுத்துகளில் A க்கு 1, B க்கு 2, C க்கு 3 என்பது போல் தொடர்ந்து Z க்கு 26 எனக்கொள்க

7	15	15	4		13	15	18	14	9	14	7

-ன் விளக்கத்தைக் காண்க

(A) GOOD EVENING

(B) GOOD THOUGHT

(C) GOOD MORNING

(D) COME QUICKLY

(E) Answer not known
விடை தெரியவில்லை

141. If English Alphabets $A \rightarrow D, B \rightarrow E, C \rightarrow F, D \rightarrow G, \ldots, Z \rightarrow C$ are arranged respectively. How will rewrite the word 'KHOOR'.

ஆங்கில எழுத்துக்கள் $A \rightarrow D, B \rightarrow E, C \rightarrow F, D \rightarrow G, \ldots, Z \rightarrow C$ என முறையே மாற்றி அமைக்கப்பட்டால் 'KHOOR' எனும் வார்த்தை எவ்வாறு மாற்றி அமைக்கப்படும்?

(A) HELLO
(B) HALIO
(C) HILLO
(D) HELLS
(E) Answer not known
விடை தெரியவில்லை

142.

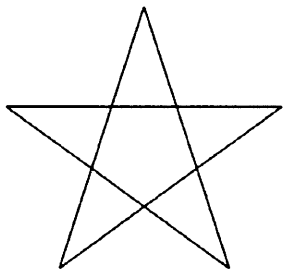

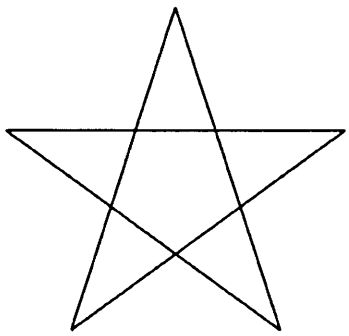

How many triangles are there in the given figure?

கீழே கொடுக்கப்பட்டுள்ள படத்தில் எத்தனை முக்கோணங்கள் உள்ளன?

(A) 5
(B) 10
(C) 15
(D) 20
(E) Answer not known
விடை தெரியவில்லை

143. A, B and C are employed to do a piece of work for Rs. 529. A and B together are supposed to do $\frac{19}{23}$ of the work and B and C together $\frac{8}{23}$ of the work what amount should A be paid?

ரூ. 529 க்கு ஒரு வேலையை செய்ய A, B, C ஆகியோர் நியமிக்கப்பட்டுள்ளனார்கள். A யும் B யும் சேர்ந்து அவ்வேலையின் $\frac{19}{23}$ பகுதியை செய்வார்கள் Bயும் Cயும் சேர்ந்து அவ்வேலையின் $\frac{8}{23}$ பகுதியை செய்வார்கள் எனில் A பெறும் தொகை என்ன?

(A) Rs. 315
ரூ. 315

(B) Rs. 345
ரூ. 345

(C) Rs. 355
ரூ. 355

(D) Rs. 375
ரூ. 375

(E) Answer not known
விடை தெரியவில்லை

144. A can do a piece of work in 20 days and B can do it in 30 days. How long will they take to do the work together?

A என்பவர் ஒரு வேலையை 20 நாள்களிலும், B என்பவர் அதே வேலையை 30 நாள்களிலும் செய்து முடிப்பர். அவ்விருவரும் சேர்ந்து அவ்வேலையைச் செய்து முடிக்க எத்தனை நாள்கள் ஆகும்?

(A) 25 days
25 நாள்கள்

(B) 20 days
20 நாள்கள்

(C) 15 days
15 நாள்கள்

(D) 12 days
12 நாள்கள்

(E) Answer not known
விடை தெரியவில்லை

145. A rectangular water tank is 8 m high, 6 m long and 2.5 m wide. How many litres of water can it hold?

8 மீ உயரம், 6 மீ நீளம் மற்றும் 2.5 மீ அகலம் கொண்ட ஒரு செவ்வக வடிவ நீர்த்தொட்டியானது எத்தனை லிட்டர் நீரை கொள்ளும்?

(A) 120 litres
120 லிட்டர்

(B) 1200 litres
1200 லிட்டர்

(C) 12000 litres
12000 லிட்டர்

(D) 120000 litres
120000 லிட்டர்

(E) Answer not known
விடை தெரியவில்லை

146. An aquarium is in the form of a cuboid whose external measures are 80 cm × 30 cm × 40 cm. The base, 2 side faces and back face are to be covered with a coloured paper. Find the area of the paper needed.

ஒரு கனச்செவ்வக வடிவ மீன்தொட்டியின் வெளி அளவுகள் முறையே 80 செ.மீ × 30 செ.மீ × 40 செ.மீ தொட்டியின் அடிப்பக்கம், 2 பக்கவாட்டு முகங்கள் மற்றும் ஒரு பின்பக்க முகம் ஆகியன வண்ணத்தாள் கொண்டு மூடப்பட்டால், தேவைப்படும் வண்ணத்தாளின் பரப்பளவு யாது?

(A) 2400 cm^2
2400 செ.மீ^{2}

(B) 3200 cm^2
3200 செ.மீ^{2}

(C) 7800 cm^2
7800 செ.மீ^{2}

(D) 8000 cm^2
8000 செ.மீ^{2}

(E) Answer not known
விடை தெரியவில்லை

147. If the compound interest compounded annually at the rate of 12% p.a. for 3 years is Rs. 432. Then the principal is

12% ஆண்டு வட்டி வீதப்படி 3 ஆண்டுகளில் ரூ. 432 கூட்டு வட்டி தரும் அசல்

(A) Rs. 1066
ரூ. 1066

(B) Rs. 1067
ரூ. 1067

(C) Rs. 1069
ரூ. 1069

(D) Rs.1070
ரூ. 1070

(E) Answer not known
விடை தெரியவில்லை

148. If the principal is Rs. 30,000, r = 7% for I year, r = 8% for II year compounded annually then the compound interest is

அசல் ரூ. 30,000 முதலாம் ஆண்டு வட்டி வீதம் r = 7% இரண்டாம் ஆண்டு வட்டி வீதம் r = 8% ஆண்டுக்கு ஒரு முறை வட்டிக் கணக்கிடப்படுகிறது எனில் கூட்டு வட்டி

(A) Rs. 5,668
ரூ. 5,668

(B) Rs. 3668
ரூ. 3668

(C) Rs. 6668
ரூ. 6668

(D) Rs. 4668
ரூ. 4668

(E) Answer not known
விடை தெரியவில்லை

149. A sum of money, put at simple interest, tribles itself in 15 years, find the rate of interest.

ஒரு குறிப்பிட்ட வைப்புத் தொகையானது 15 ஆண்டுகளில் தனிவட்டியில் மூன்று மடங்கானால் அதன் ஆண்டு வட்டி வீதம் காண்க

(A) $12\frac{2}{3}$%

(B) $13\frac{1}{3}$%

(C) $16\frac{2}{3}$%

(D) 20%

(E) Answer not known
விடை தெரியவில்லை

150. Find the simple interest of Rs. 500 for 6 years at 5% per annum.

ரூ. 500 க்கு 6 ஆண்டுகளில் 5% தனிவட்டி வீதம் கிடைக்கும் தொகையைக் காண்க

(A) Rs. 120
ரூ. 120

(B) Rs. 140
ரூ. 140

(C) Rs. 150
ரூ. 150

(D) Rs. 250
ரூ. 250

(E) Answer not known
விடை தெரியவில்லை

151. The cost of one box of tomato is ₹ 200. Vendan had money to buy 13 boxes. If the cost of the box is increased to ₹ 260, then the number of boxes he will buy with the same amount is

ஒரு பெட்டி தக்காளியின் விலை ₹ 200. வேந்தன் அவரிடம் 13 பெட்டிகளை வாங்குவதற்கான பணம் உள்ளது. ஒரு பெட்டியின் விலை ₹ 260 என அதிகரித்தால் அவரிடம் உள்ள பணத்தை வைத்து வாங்கக் கூடிய பெட்டிகளின் எண்ணிக்கை

(A) 7

(B) 8

(C) 10

(D) 11

(E) Answer not known
விடை தெரியவில்லை

152. A car travels 120 km in 1 hour 30 minutes. Then the time is required to cover 760 km is

ஒரு மகிழுந்து 1 மணி 30 நிமிடத்தில் 120 கி.மீ தூரத்தை கடக்கிறது. எனில் 760 கி.மீ தூரத்தை கடக்க ஆகும் நேரம்

(A) 8 hrs 30 minutes
8 மணி 30 நிமிடங்கள்

(B) 9 hrs
9 மணி

(C) 9 hrs 30 minutes
9 மணி 30 நிமிடங்கள்

(D) 10 hrs
10 மணி

(E) Answer not known
விடை தெரியவில்லை

153. Two numbers are in the ratio of 3:4. Their L.C.M is 84. Find the numbers?

இரு எண்களின் மீ.சி.ம 84, இவ்விரு எண்களின் விகிதம் 3:4 எனில், அவ்வெண்களைக் காண்க?

(A) 7 and 12
7 மற்றும் 12

(B) 4 and 21
4 மற்றும் 21

(C) 2 and 42
2 மற்றும் 42

(D) 21 and 28
21 மற்றும் 28

(E) Answer not known
விடை தெரியவில்லை

154. The L.C.M of $(a+b)^2, a^2-b^2, (a-b)^2$ is

$(a+b)^2, a^2-b^2, (a-b)^2$ ன் மீ.பொ.ம

(A) $(a+b)^2$

(B) $(a-b)^2$

(C) $(a+b)(a-b)$

(D) $(a+b)^2(a-b)^2$

(E) Answer not known
விடை தெரியவில்லை

155. Find the greatest number that will divide 445 and 572 leaving remainders 4 and 5 respectively

445 மற்றும் 572 ஐ ஒரு குறிப்பிட்ட எண்ணால் வகுக்கும் பொழுது முறையே மீதி 4 மற்றும் 5 ஐத்தரக் கூடிய மிகப்பெரிய எண்ணைக் கண்டறிக

(A) 72

(B) 57

(C) 63

(D) 36

(E) Answer not known
விடை தெரியவில்லை

156. If the HCF of 65 and 117 is expressible in the form of 65 m – 117 then find the value of m.

65 மற்றும் 117 – யின் மீப்பெரு பொது வகுத்தியை 65 m – 117 என்ற வடிவில் எழுதினால் m-ன் மதிப்பு காண்க

(A) 1
(B) 2
(C) 3
(D) 4
(E) Answer not known
விடை தெரியவில்லை

157. What percentage of a day is 10 hours?

ஒரு நாளில் 10 மணி நேரம் என்பது எத்தனை சதவீதம்?

(A) 2.4 %
(B) 24%
(C) 4.166%
(D) 41.66 %
(E) Answer not known
விடை தெரியவில்லை

158. Which of the following statement is true? Newton's law of Gravitation is

கீழ்கண்டவற்றுள் எது சரியான கூற்றாகும். நியூட்டனின் ஈர்ப்பு விதியானது

(A) the force of attraction between the sun and earth
சூரியனுக்கும் பூமிக்கும் இடையேயுள்ள ஈர்ப்பு விசையை குறிக்கிறது
(B) the force of attraction between the moon and earth
பூமிக்கும் நிலவுக்கும் இடையேயுள்ள ஈர்ப்பு விசையை குறிக்கிறது
(C) not the attraction of an electron in the orbit and the nucleus
எலக்ட்ரானுக்கும் அணுக்கருவுக்கும் இடையேயுள்ள ஈர்ப்பு விசையை குறிக்காது
(D) Both (A) and (B) are true
(A) மற்றும் (B) இரண்டும் சரியானது
(E) Answer not known
விடை தெரியவில்லை

159. The splendid blue colour of ultramarine, which is used in oil paints and paper production is due to the presence of which one of the following ions?

எண்ணெய் வண்ணப் பூச்சு மற்றும் தாள் தயாரிப்பில் பயன்படும் கருநீலக்கல் (ultramarine) கீழ்க்காணும் எந்த ஒரு அயனியால் மிகச்சிறந்த நீலநிறத்தைப் பெற்றுள்ளது ?

(A) Polysulphide $[S_2^{2-}]$
பல்சல்பைட்டு $[S_2^{2-}]$

(B) Chloride
குளோரைடு

(C) Sulphate
சல்பேட்டு

(D) Polyiodides
பல்அயோடைடு

(E) Answer not known
விடை தெரியவில்லை

160. Which of the following is related to Newton's first law?

கீழ்கண்டவற்றுள் எது நியூட்டனின் முதல் விதியோடு தொடர்புடையது

(A) Energy
ஆற்றல்

(B) Work done
செய்யப்பட்ட வேலை

(C) Momentum
உந்தம்

(D) Inertia
நிலைமம்

(E) Answer not known
விடை தெரியவில்லை

161. Hemocyanin is

ஹீமோசயனின் என்பது

(A) Zinc containing protein
துத்தநாகம் கொண்ட புரதம்

(B) Cu containing protein
தாமிரம் கொண்ட புரதம்

(C) Not a protein
புரதம் இல்லை

(D) Fe containing protein
இரும்பு கொண்ட புரதம்

(E) Answer not known
விடை தெரியவில்லை

162. The relation between gravitational constant 'G' and acceleration due to gravity 'g' is

ஈர்ப்பு மாறிலி 'G' மற்றும் புவி ஈர்ப்பு முடுக்கம் 'g' ஆகியவற்றிற்கிடையேயுள்ள தொடர்பு

(A) $GM = gR^2$
(B) $GM = gR$
(C) $GM = g^2R$
(D) $G = gR^2$
(E) Answer not known
விடை தெரியவில்லை

163. Bromothymol blue is used as an acid-base indicator. The colour of bromothymol blue in acidic medium is

புரோமோதைமால் நீலம் என்பது அமில – கார நிலைக்காட்டியாக பயன்படுகிறது. அமில ஊடகத்தில் புரோமோதைமால் நீலம் நிலைக்காட்டியின் நிறம்

(A) Red
சிவப்பு
(B) Yellow
மஞ்சள்
(C) Orange
ஆரஞ்சு
(D) Blue
நீலம்
(E) Answer not known
விடை தெரியவில்லை

164. Kepler's law of Area is a statement of the law of conservation of

கெப்ளரின் பரப்பு விதியானது _____ அழிவின்மை விதியின் படி அமைகிறது.

(A) Energy
ஆற்றல்
(B) Angular momentum
கோண உந்தம்
(C) Momentum
உந்தம்
(D) All the above
மேற்கண்ட அனைத்தும்
(E) Answer not known
விடை தெரியவில்லை

165. Iodine is insoluble in water. Then how Tincture of Iodine is prepared?

அயோடின் நீரில் கரையாது? பின் எவ்வாறு டின்சர் அயோடின் தயாரிக்கப்படுகிறது?

(A) By dissolving iodine in alcohol
அயோடினை ஆல்கஹாலில் கரைத்து

(B) By dissolving equal amount (10g) of iodine and potassium iodide in water
சம அளவுள்ள அயோடின் (10g) மற்றும் பொட்டாசியம் அயோடையை நீரில் கரைத்து

(C) By dissolving potassium iodide in water
பொட்டாசியம் அயோடையை நீரில் கரைத்து

(D) The aquous solution of I_2 and KI is making (upto 300 ml) in rectified spirit
அயோடின் மற்றும் பொட்டாசியம் அயோடைடின் நீர்ம கரைசலை காய்ச்சி வடித்த ஆல்கஹாலுடன் சேர்த்து 300 ml அளவிற்கு கரைசலை தயாரித்து

(E) Answer not known
விடை தெரியவில்லை

166. In 2021, the Government of Tamilnadu has decided to celebrate the Birth Anniversary of Thanthai Periyar as the

2021 ம் ஆண்டு தமிழக அரசு தந்தை பெரியாரின் பிறந்ததினத்தை _____ ஆகக் கொண்டாட முடிவு செய்துள்ளது.

(A) Women's Development day
பெண்கள் வளர்ச்சி நாள்

(B) Tamil Awareness day
தமிழ் விழிப்புணர்வு நாள்

(C) Social Justice day
சமூக நீதி நாள்

(D) Dravida day
திராவிட நாள்

(E) Answer not known
விடை தெரியவில்லை

167. Which of the following Chinese Apps are prohibited?
பின்வருவனவற்றில் தடைசெய்யப்பட்ட சீனாவின் செயலிகள் யாவை?

1. Helo
ஹேலோ

2. Cam scanner
கேம் ஸ்கேனர்

3. Baidu map
பைடுவின் வழிகாட்டி

4. Tik-Tok
டிக் டாக்

(A) 4 only
4 மட்டும்

(B) 2 and 3 only
2 மற்றும் 4 மட்டும்

(C) 2 only
2 மட்டும்

(D) 1, 2, 3 and 4
1, 2, 3 மற்றும் 4 ஆகியவை

(E) Answer not known
விடை தெரியவில்லை

168. During December 2021, the animal found in Manambolly forest range of Anamalai Tiger reserve, which was listed on schedule–I of wild life protection Act 1972 and Appendix II of CITES is

டிசம்பர் 2021–ல் ஆனைமலை புலிகள் காப்பகத்திற்குட்பட்ட மானாம்பள்ளி காட்டுப் பகுதியில் காணப்பட்ட விலங்கினம், வனவிலங்கு பாதுகாப்புச் சட்டம் 1972–ல்பட்டியல் I–லும், CITE ஒப்பந்தப் பட்டியலில் பின் இணைப்பு II–லும், காணப்படுவது எது?

(A) Lion tailed monkey
சிங்க வால் குரங்கு

(B) Leopard
சிறுத்தை

(C) Tiger
புலி

(D) Nilgiri Tahr
வரையாடு

(E) Answer not known
விடை தெரியவில்லை

169. 'Dashasutra' means

'தசாசூத்ரா' என்பது

(A) Ten laws of vedic maths
வேத கணிதத்தின் பத்து விதிகள்

(B) Ten features of share market
பங்குச் சந்தையின் பத்து அம்சங்கள்

(C) Ten principles for SHGs
சுய உதவிக் குழுக்களின் பத்துக் கொள்கைகள்

(D) Ten resources of marine wealth
கடல் சார்ந்த பத்து வளங்கள்

(E) Answer not known
விடை தெரியவில்லை

170. Modern Odisha was formed in year?

நவீன ஒரிசா _____ ஆம் ஆண்டு உருவாக்கப்பட்டது?

(A) 1926
(B) 1929
(C) 1936
(D) 1939
(E) Answer not known
விடை தெரியவில்லை

171. When did the National Food Security Act 2013, came into force?

தேசிய உணவுப் பாதுகாப்புச் சட்டம் 2013 எப்போது நடைமுறைக்கு வந்தது?

(A) 05 April 2013
05 ஏப்ரல் 2013

(B) 05 May 2013
05 மே 2013

(C) 05 June 2013
05 ஜூன் 2013

(D) 05 July 2013
05 ஜூலை 2013

(E) Answer not known
விடை தெரியவில்லை

172. The Chairman of Goods and Services Tax (GST) council in India is
இந்தியாவில் சரக்கு மற்றும் சேவை வரி சபையின் தலைவர் _____ ஆவார்.

(A) Prime Minister
பிரதமர்

(B) Home Minister
உள்துறை அமைச்சர்

(C) Union Finance Minister
யூனியன் நிதி அமைச்சர்

(D) President
ஜனாதிபதி

(E) Answer not known
விடை தெரியவில்லை

173. The population size of Class II urban settlements is
இரண்டாம் தர நகர்புற குடியிருப்புகளின் மக்கள் தொகையானது

(A) 10,000 to 19,999
10,000 – 19,999

(B) 50,000 to 99,999
50,000 – 99,999

(C) 20,000 to 49,999
20,000 – 49,999

(D) 5,000 to 9,999
5,000 – 9,999

(E) Answer not known
விடை தெரியவில்லை

174. Which one of the following railway zones has 'Hubli' as its headquarters?
ஹுப்ளியை தலைமையிடமாக கொண்ட இரயில்வே மண்டலம் எது?

(A) South Central Railway zone
தென் மத்திய இரயில்வே மண்டலம்

(B) South Western Railway zone
தென் மேற்கு இரயில்வே மண்டலம்

(C) West Central Railway zone
மேற்கு மத்திய இரயில்வே மண்டலம்

(D) South Eastern Railway zone
தென் கிழக்கு இரயில்வே மண்டலம்

(E) Answer not known
விடை தெரியவில்லை

175. ———————— forests are degradable, unproductive and unprofitable.

சீரழிவுடையது, பயனற்றது மற்றும் லாபமற்றதுமான காடுகள்

(A) Reserved
ஒதுக்கப்பட்டது

(B) Protected
பாதுகாக்கப்பட்டது

(C) Unclassified
வகைப்படுத்தப்படாதது

(D) Classified
வகைப்படுத்தப்பட்டது

(E) Answer not known
விடை தெரியவில்லை

176. Which of the following rivers flows in the Kashmir Valley?

பின்வருவனவற்றில் காஷ்மீர் பள்ளத்தாக்கில் பாயும் ஆறு எது?

(A) Jhelum
ஜீலம்

(B) Chenab
சீனப்

(C) Ravi
ராஃபி

(D) Sindh
சிந்து

(E) Answer not known
விடை தெரியவில்லை

177. The rains caused by thunderstorms is called as 'Cherry Blossoms' in the state of

'செர்ரி ப்ளாசம்ஸ்' என்று அழைக்கக்கூடிய இடியுடன் கூடிய மழை பெறும் மாநிலம்

(A) Kerala
கேரளா

(B) Karnataka
கர்நாடகா

(C) TamilNadu
தமிழ்நாடு

(D) Andhra Pradesh
ஆந்திர பிரதேசம்

(E) Answer not known
விடை தெரியவில்லை

178. The Arya Mahila Samaj at Poona in 1882, was founded by

1882 –ம் ஆண்டு பூனாவில் ஆரிய மகிளா சமாஜ்யை நிறுவியவர்

(A) Pandit Ramabai
பண்டிட் ரமாபாய்

(B) Madam Bhikaji Cama
மேடம் பிக்காஜி காமா

(C) Nanibala Devi
நானிபாலா தேவி

(D) Nalini Sen Gupta
நளினி சென் குப்தா

(E) Answer not known
விடை தெரியவில்லை

179. Name the Mughal ruler under whose reign European painting was introduced by the Portuguese priest

போர்த்துகீசிய பாதிரியாரால் ஐரோப்பிய ஓவியங்கள் எந்த மொகலாய மன்னரின் ஆட்சியில் அறிமுகம் செய்யப்பட்டது?

(A) Babur
பாபர்

(B) Akbar
அக்பர்

(C) Shahjahan
ஷாஜஹான்

(D) Aurangazeb
ஔரங்கசீப்

(E) Answer not known
விடை தெரியவில்லை

180. During whose reign Firozshah's Yamuna canal was repaired for the first time

யாருடைய ஆட்சிக் காலத்தில் முதல் முறையாக பெரோஷாவினுடைய யமுனா கால்வாய் பழுதுபார்க்கப்பட்டது?

(A) Babur
பாபர்

(B) Akbar
அக்பர்

(C) Shahjahan
ஷாஜஹான்

(D) Aurangazeb
ஔரங்கசீப்

(E) Answer not known
விடை தெரியவில்லை

181. Alamgir-nama was written by

ஆலம்கீர் நாமாவை எழுதியது யார்?

(A) Munshi Mirza Mohamed Kasim

முன்சி மிர்சா முகமது காசிம்

(B) Khafi Khan

கபி கான்

(C) Bhimsen

பீம்சென்

(D) Tansen

தான்சென்

(E) Answer not known

விடை தெரியவில்லை

182. During which Gupta king reign, the Huns invaded India for the first time?

ஹீனர்களின் முதல் படையெடுப்பு எந்த குப்த மன்னர் ஆட்சிக் காலத்தில் நிகழ்ந்தது?

(A) Kumara Gupta I

முதலாம் குமார குப்தர்

(B) Puru Gupta

புரு குப்தர்

(C) Skanta Gupta

ஸ்கந்த குப்தர்

(D) Budha Gupta

புத குப்தர்

(E) Answer not known

விடை தெரியவில்லை

183. Who narrated the tortures and execution committed by Muhammad-bin-Tuglaq?

முகமது–பின்–துக்ளக் காலத்தில் நடைபெற்ற கடுமையான தண்டனைகள் மற்றும் கொலைகள் பற்றி குறிப்பிட்டவர் யார்?

(A) Ferishta
பெரிஷ்டா

(B) Ferdausi
பிர்தௌசி

(C) Ibn-Batuta
இபன் பதூதா

(D) Irfan Habib
இர்பான் ஹபீப்

(E) Answer not known
விடை தெரியவில்லை

184. Who took Balban as a captive when he was young?

பால்பன் சிறுவனாக இருந்த போது அவரை கவர்ந்து சென்றவர்கள் யார்?

(A) Mangols
மங்கோலியர்

(B) Huns
ஹூனர்கள்

(C) Turks
துருக்கியர்

(D) Tartars
டார்டாரியர்

(E) Answer not known
விடை தெரியவில்லை

185. Name the Gold coin issued by Muhammad-bin-Tughlaq.

முகம்மது பின் துக்ளக் வெளியிட்ட தங்க நாணயத்தின் பெயர்

(A) Varaha
வராகன்

(B) Pagoda
பகோடா

(C) Adali
அதாலி

(D) Dinar
தினார்

(E) Answer not known
விடை தெரியவில்லை

186. Consumer Protection Act is applicable to

நுகர்வோர் பாதுகாப்புச் சட்டம் பொருந்தும்.

(A) immovable goods
அசையா பொருட்கள்

(B) movable goods
அசையும் பொருட்கள்

(C) specific goods and services
குறிப்பிட்ட பொருட்கள் மற்றும் சேவைகள்

(D) all goods and services
அனைத்து பொருட்கள் மற்றும் சேவைகள்

(E) Answer not known
விடை தெரியவில்லை

187. The state to provide free legal aid to the poor has been inserted to Indian constitution by which amendment?

'ஏழைகளுக்கு இலவச சட்ட உதவி அரசு வழங்குவதற்கான சட்டம்' எந்த அரசியலமைப்பு சட்ட திருத்தத்தின் மூலம் இந்திய அரசியலமைப்பில் சேர்க்கப்பட்டது?

(A) 42nd Amendment
42வது சட்டதிருத்தம்

(B) 44th Amendment
44வது சட்டதிருத்தம்

(C) 62nd Amendment
62வது சட்டதிருத்தம்

(D) 43rd Amendment
43வது சட்டதிருத்தம்

(E) Answer not known
விடை தெரியவில்லை

188. No-confidence motion to be admitted in the Lok Sabha needs the support of

லோக்சபாவில் நம்பிக்கையில்லாத் தீர்மானம் அறிமுகப்படுத்த தேவையான ஆதரவு

(A) 160 members
160 உறுப்பினர்கள்

(B) 80 members
80 உறுப்பினர்கள்

(C) 140 members
140 உறுப்பினர்கள்

(D) 50 members
50 உறுப்பினர்கள்

(E) Answer not known
விடை தெரியவில்லை

189. Which Article of Indian constitution says, "There shall be a High Court for each state"

இந்திய அரசியலமைப்பின் எந்த ஷரத்து "ஒவ்வொரு மாநிலத்திற்கும் ஒரு உயர்நீதிமன்றம் இருக்க வேண்டும்" எனக் கூறுகிறது?

(A) Art. 214
விதி 214

(B) Art. 215
விதி 215

(C) Art. 216
விதி 216

(D) Art. 217
விதி 217

(E) Answer not known
விடை தெரியவில்லை

190. With reference to Veto power of the President consider the following statements

குடியரசுத் தலைவரின் தடுப்புமுறை ஆணை (அதிகாரம்) பற்றிய வாக்கியங்களை கவனிக்கவும்

1. Ordinary bills can be ratified, rejected and returned

   சாதாரண மசோதாக்களை உறுதி செய்தல், நிராகரித்தல் மற்றும் திருப்புதல் கூடும்

2. Money bills can be ratified, rejected but not returned

   பண மசோதாவை உறுதி செய்தல் மற்றும் நிராகரித்தல் கூடும் ஆனால் திருப்புதல் கூடாது

3. Constitutional amendment bills can be ratified, rejected or returned

   அரசியலமைப்பு திருத்தம் மசோதாவை உறுதி செய்தல், நிராகரித்தல் அல்லது திருப்புதல் கூடும்

Which of the above mentioned is/are correct?

மேல் காணப்படுபவையில் எது/எவை சரியானது?

(A) 1, 2 and 3
1, 2 மற்றும் 3

(B) 1 and 2
1 மற்றும் 2

(C) 2 and 3
2 மற்றும் 3

(D) 1 and 3
1 மற்றும் 3

(E) Answer not known
விடை தெரியவில்லை

191. Consider the following statements on the powers of the President to grant pardon :

குடியரசு தலைவரின் மன்னிப்பளிக்கும் அதிகாரம் பற்றிய கண்ட கூற்றுக்களை கருதவும்

(i) He exercises his authority as a court of appeal

அவர் இந்த விவகாரத்தினை மேல் முறையிட்டு நீதிமன்றமாக செயல்படுத்துகிறார்

(ii) His power is not independent of the judiciary

அவரின் அதிகாரம் நீதிமன்றத்தின் அதிகாரத்திற்க்கு அப்பாற்பட்டது இல்லை

(iii) The President is not bound to hear a petitioner's mercy

குடியரசு தலைவர் கருணை மனு கோருவோருக்கு கட்டுப்பட வேண்டிய அவசியம் இல்லை

(iv) Power of grant pardon is primarily a matter for his discreation

மன்னிப்பளிக்கும் அதிகாரம் என்பது அடிப்படையில் அவருடைய சிறப்பதிகாரம் ஆகும்

(A) (i) only correct
(i) மட்டும் சரி

(B) (i) and (ii) only correct
(i) மற்றும் (ii) மட்டும் சரி

(C) (iii) only correct
(iii) மட்டும் சரி

(D) (iii) and (iv) only correct
(iii) மற்றும் (iv) மட்டும் சரி

(E) Answer not known
விடை தெரியவில்லை

192. The committee which makes it recommendation to the Governor on the appointment of Chair Person of SHRC consists of

மாநில மனித உரிமைகள் ஆணையத்தின் தலைவர் பதவிக்கான நபரை ஆளுநருக்கு பரிந்துரைக்கும் குழுவில் உள்ள உறுப்பினர்கள்

(A) Chief Minister, Speaker, Home Minister, Leader of Opposition and Law Minister

முதலமைச்சர், சபாநாயகர், உள்துறை அமைச்சர், எதிர் கட்சி தலைவர் மற்றும் சட்ட அமைச்சர்

(B) Chief Minister, Speaker, Home Minister, Leader of Opposition

முதலமைச்சர், சபாநாயகர், உள்துறை அமைச்சர் மற்றும் எதிர் கட்சி தலைவர்

(C) Chief Minister, Speaker, Leader of Opposition, Sitting Judge of High Court/District Court

முதலமைச்சர், சபாநாயகர், எதிர் கட்சி தலைவர் மற்றும் தற்போதைய உயர் நீதிமன்ற / மாவட்ட நீதிமன்ற நீதிபதி

(D) Chief Minister, Speaker, Home Minister, Leader of the Opposition, Sitting judge of High Court/District Court

முதலமைச்சர், சபாநாயகர், உள்துறை அமைச்சர், எதிர் கட்சி தலைவர் மற்றும் தற்போதைய உயர் நீதிமன்ற/மாவட்ட நீதிமன்ற நீதிபதி

(E) Answer not known
விடை தெரியவில்லை

193. The constitution amendment which provides for a common High Court for two or more states is

இரண்டு அல்லது அதற்கு மேற்பட்ட மாநிலங்களுக்கு பொதுவான உயர் நீதிமன்றத்தை வழங்கும் அரசியலமைப்பு திருத்தச் சட்டம்

(A) 7th amendment act 1956
7வது திருத்தச் சட்டம் 1956

(B) 8th amendment act 1960
8வது திருத்தச் சட்டம் 1960

(C) 9th amendment act 1962
9வது திருத்தச் சட்டம் 1962

(D) 10th amendment act 1964
10வது திருத்தச் சட்டம் 1964

(E) Answer not known
விடை தெரியவில்லை

194. NITI Aayog as replacement for the planning Commission on 1st Jan, 2015 with ———————— as its Vice-Chair Person.

திட்டக் குழுவிற்கு மாற்றாக 1, ஜனவரி 2015 அன்று கொண்டு வரப்பட்ட நிதி ஆயோக்கின் அப்போதைய துணைத் தலைவர்

(A) G.S. Bhalla
G.S. பல்லா

(B) Arvind Panagariya
அரவிந்த் பனகாரியா

(C) Vijay I. Kelkar
விஜய் I. கேல்கர்

(D) Suresh D. Tendulkar
சுரேஷ் D. டெண்டுல்கர்

(E) Answer not known
விடை தெரியவில்லை

195. The objectives of RBI's Monetary policy are
இந்திய ரிசர்வ் வங்கி பணக் கொள்கையின் நோக்கங்கள்

I. Price stability
விலை நிலைப்படுத்துதல்

II. Tax rate
வரி விகிதம்

III. Social justice
சமூக நீதி

Select the correct answer by using the codes given below :
குறியீடுகளைப் பயன்படுத்தி சரியான விடையைத் தெரிவு செய்க :

(A) I alone is correct
I மட்டும் சரி

(B) I and II are correct
I மற்றும் II மட்டும் சரி

(C) I and III are correct
I மற்றும் III மட்டும் சரி

(D) I, II and III are correct
I, II மற்றும் III மட்டும் சரி

(E) Answer not known
விடை தெரியவில்லை

196. Cascading Tax effect means
அடுக்கு வரி விளைவு என்பது

(A) Tax effect
வரி விளைவு

(B) Tax on tax
வரி மீதான வரி

(C) Progressive tax effect
வளர் வீத வரி விளைவு

(D) Direct tax effect
நேர்முக வரி விளைவு

(E) Answer not known
விடை தெரியவில்லை

197. The optimum theory of population was propounded by

மக்கள் தொகையின் உகந்த கோட்பாட்டை நிறுவியவர் யார்?

(A) Edwin Cannan
எட்வின் கேனன்

(B) Malthus
மால்தஸ்

(C) Keynes
கீன்ஸ்

(D) Ricardo
ரிக்கார்டோ

(E) Answer not known
விடை தெரியவில்லை

198. In India the NREGA came into force on

இந்தியாவில் NREGA ———— அன்று நடைமுறைக்கு வந்தது.

(A) 2 February 2006
2 பிப்ரவரி 2006

(B) 28 April 1989
28 ஏப்ரல் 1989

(C) 1 April 1999
1 ஏப்ரல் 1999

(D) 2 October 1993
2 அக்டோபர் 1993

(E) Answer not known
விடை தெரியவில்லை

199. ———————— committee was formed for the growth of basic petrochemicals and their end products.

அடிப்படை பெட்ரோ கெமிக்கல்கள் மற்றும் அவற்றின் இறுதி தயாரிப்புகளின் வளர்ச்சிக்காக குழு உருவாக்கப்பட்டது

(A) C.H. Hanumantha Rao committee

C.H. ஹனுமன்தராவ் குழு

(B) D.R. Gadgil Committee

D.R. காட்கில் குழு

(C) D.V. Kapur Committee

D.V. கபூர் குழு

(D) K.S. Chalapati Rao Committee

K.S. சலாப்பட்டி ராவ் குழு

(E) Answer not known

விடை தெரியவில்லை

200. Which pair is not related to Intensive Area Development Programme (IADP)?

எந்த பகுதி தீவிர பகுதி மேம்பாட்டுத் திட்டத்துடன் தொடர்புடையது அல்ல?

(A) Ludhiana in Punjab
லுதியானா, பஞ்சாப்

(B) Aligarh in Uttar Pradesh
அலிகார், உத்திர பிரதேசம்

(C) Thiruvarur in Tamiladu
திருவாரூர் – தமிழ் நடு

(D) Pali in Rajasthan
பாலி, ராஜஸ்தான்

(E) Answer not known
விடை தெரியவில்லை